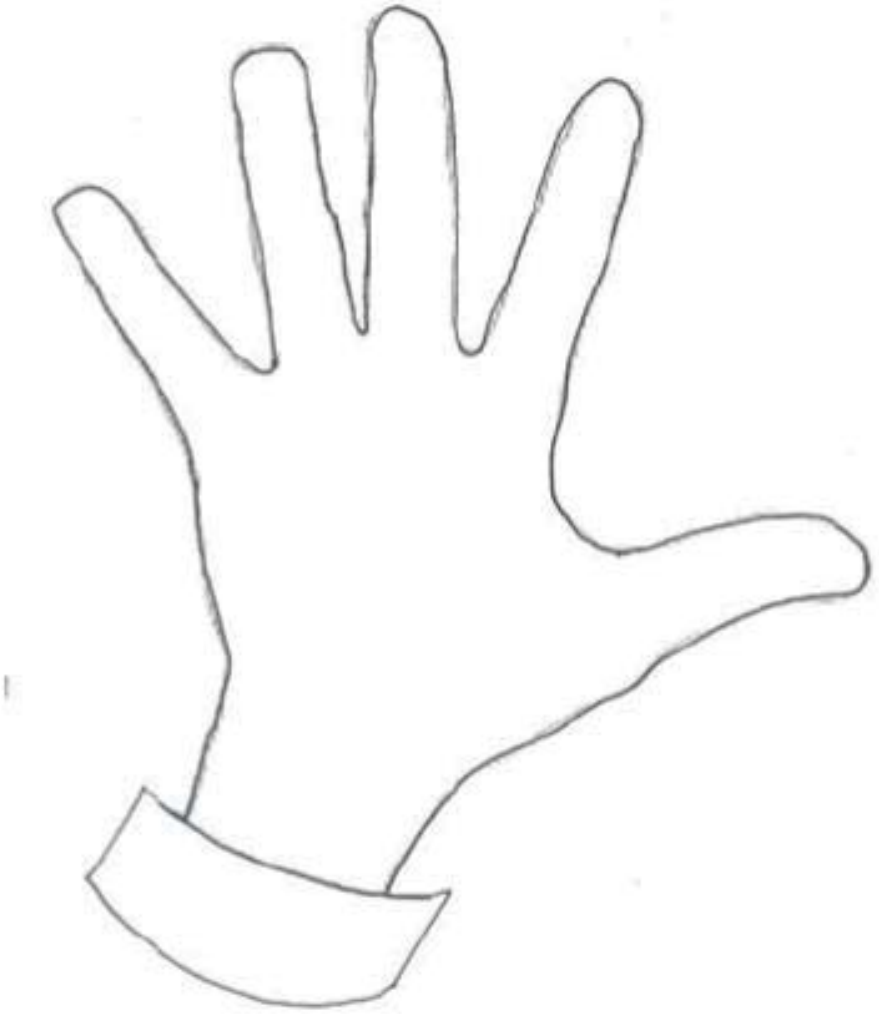

© 2013 Common Core, Inc. Todos los derechos reservados. commoncore.org.

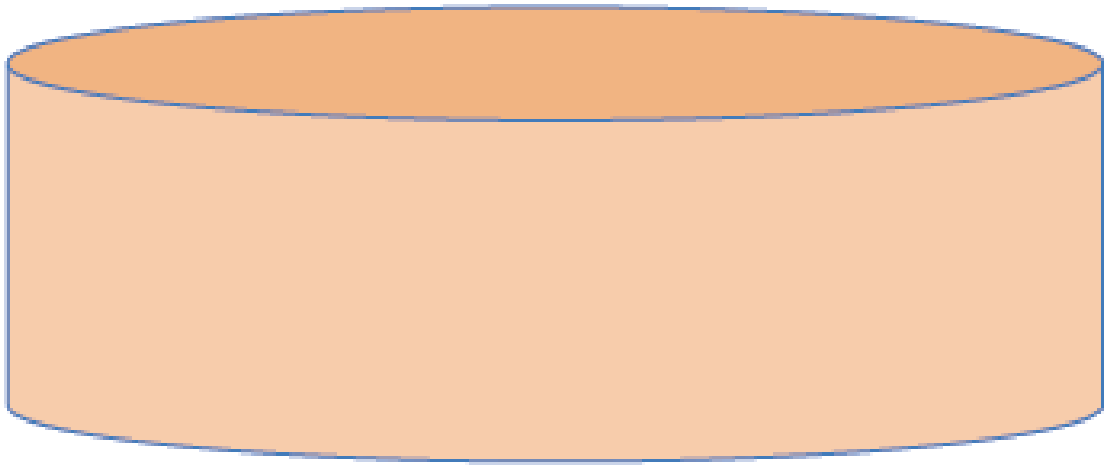

El pastel de cumpleaños

© 2013 Common Core, Inc. Todos los derechos reservados. commoncore.org.

Plantilla de pares ocultos

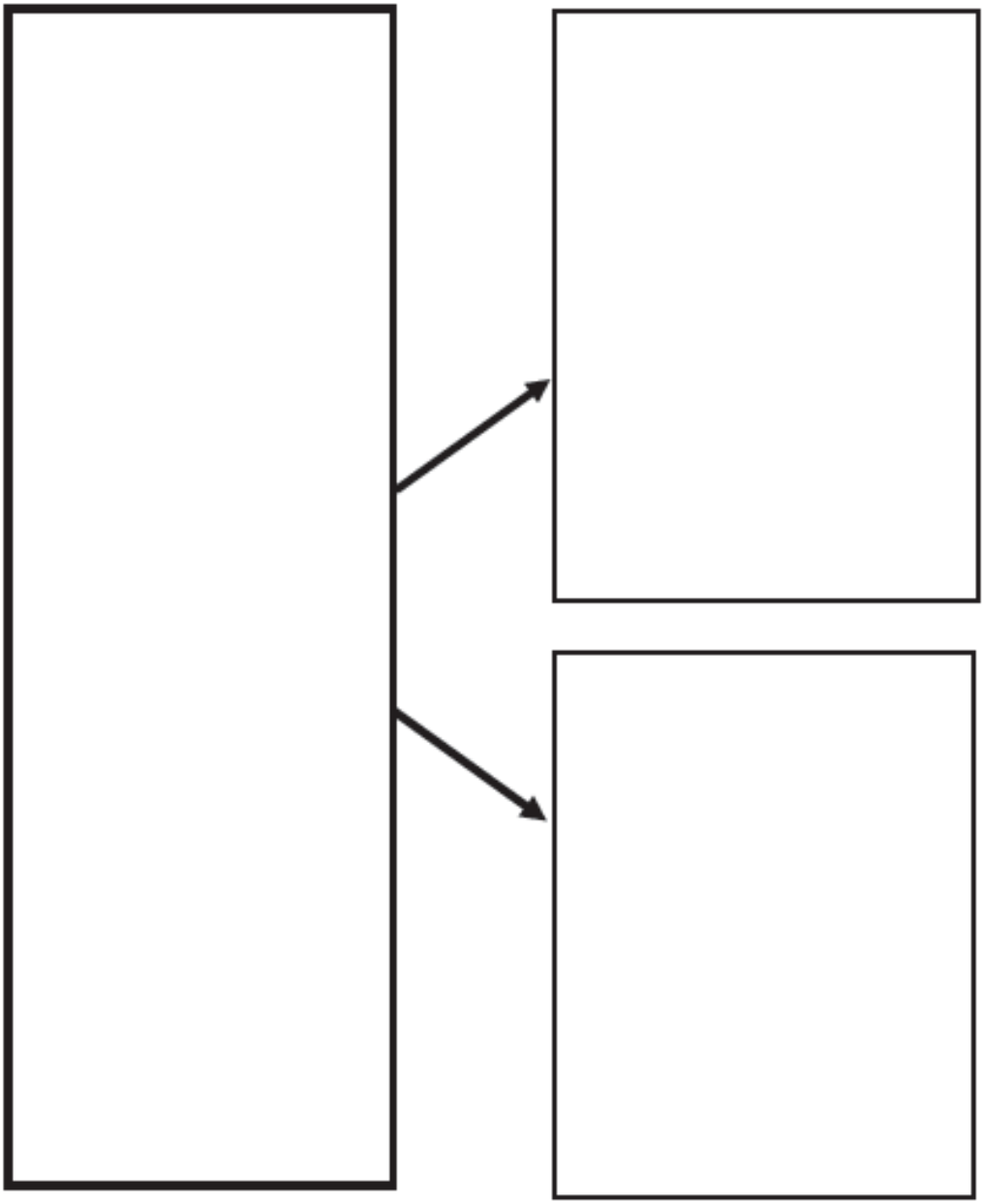

© 2013 Common Core, Inc. Todos los derechos reservados. commoncore.org.

Nombre _____ Fecha _____

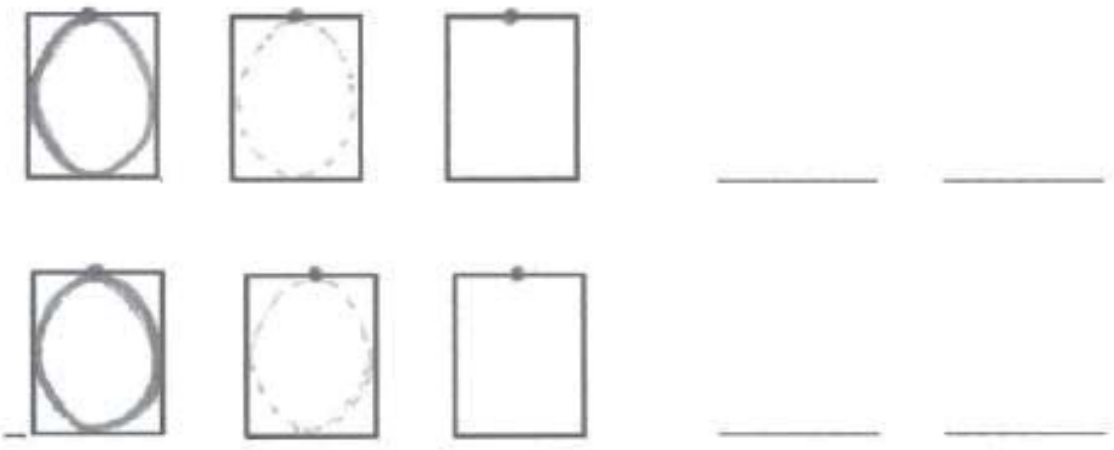

Coloca la plantilla en tu pizarra personal. Practica con tu marcador. Cuando estés listo, escribe con lápiz en el papel.

© 2013 Common Core, Inc. Todos los derechos reservados. commoncore.org.

Nombre _____ Fecha _____

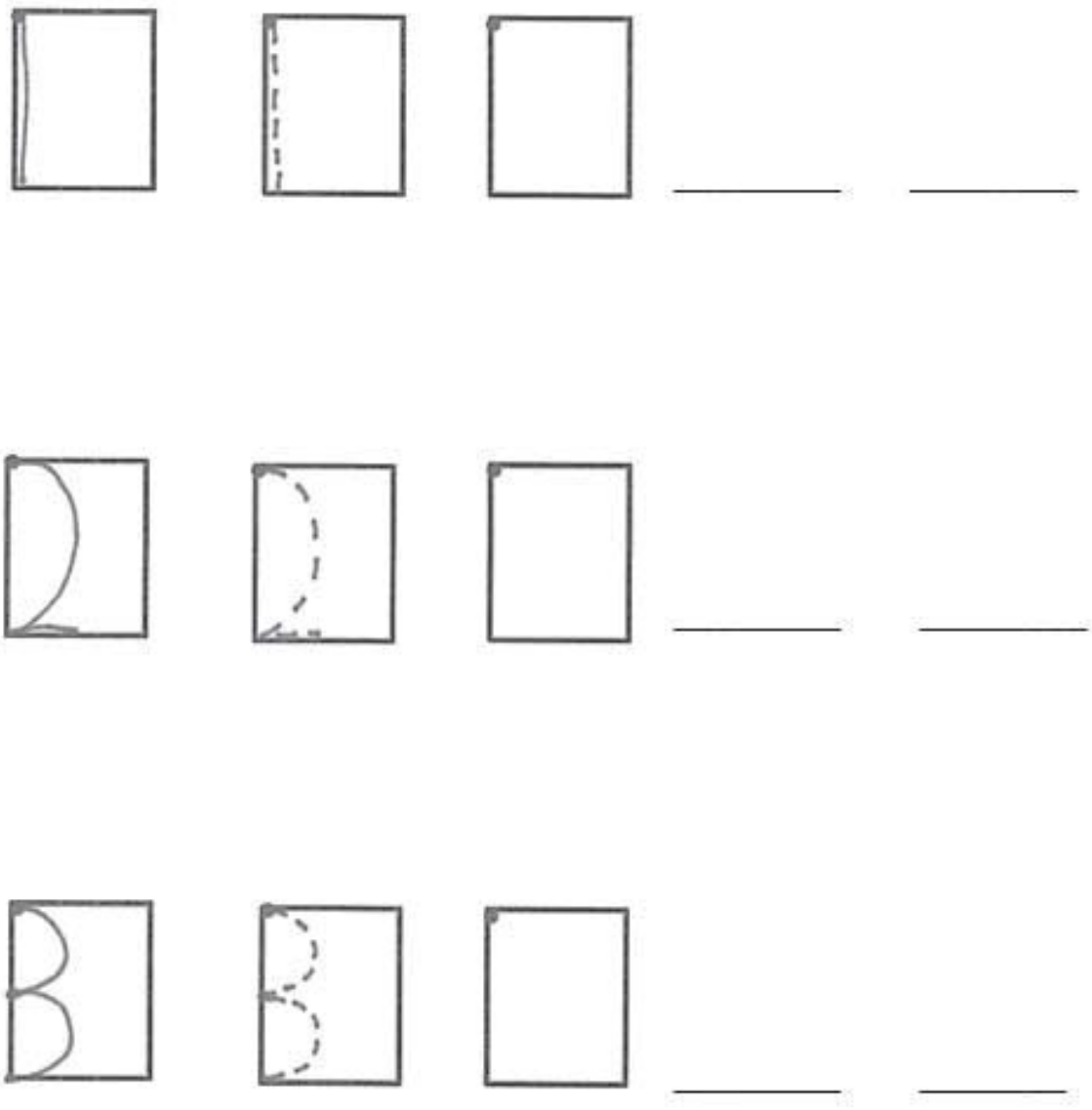

Coloca esta página en tu pizarra personal. Practica. Cuando estés listo, escribe los números con lápiz en el papel.

© 2013 Common Core, Inc. Todos los derechos reservados. commoncore.org.

Nombre _____ Fecha _____

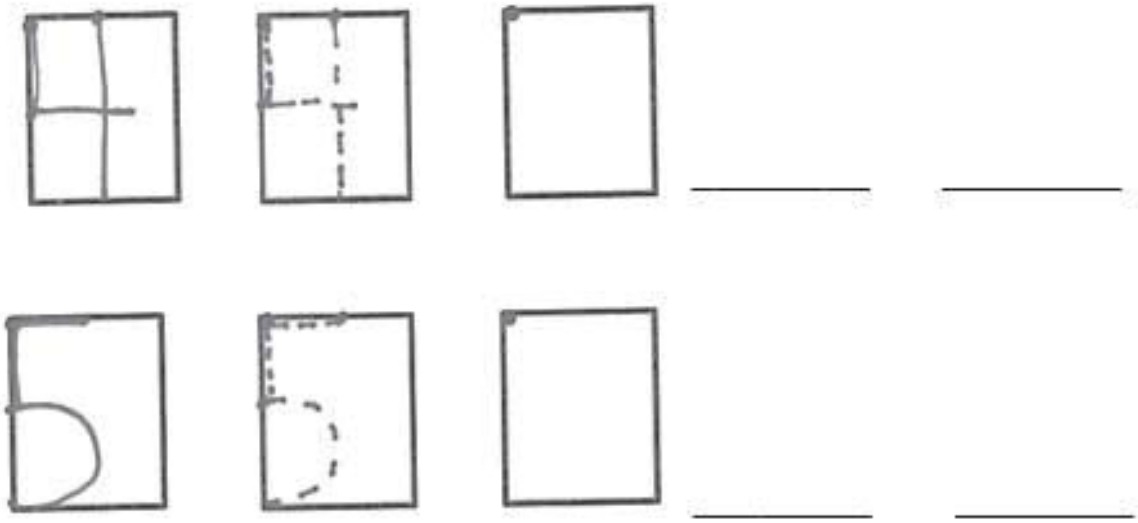

Coloca la plantilla en tu pizarra personal. Practica con tu marcador. Cuando estés listo, escribe con lápiz en el papel.

Escribe los números que faltan:

_____, 2, 3, _____, _____

_____, 4, 3, _____, _____

1, 2, _____, _____, _____

© 2013 Common Core, Inc. Todos los derechos reservados. commoncore.org.

Nombre _____ Fecha _____

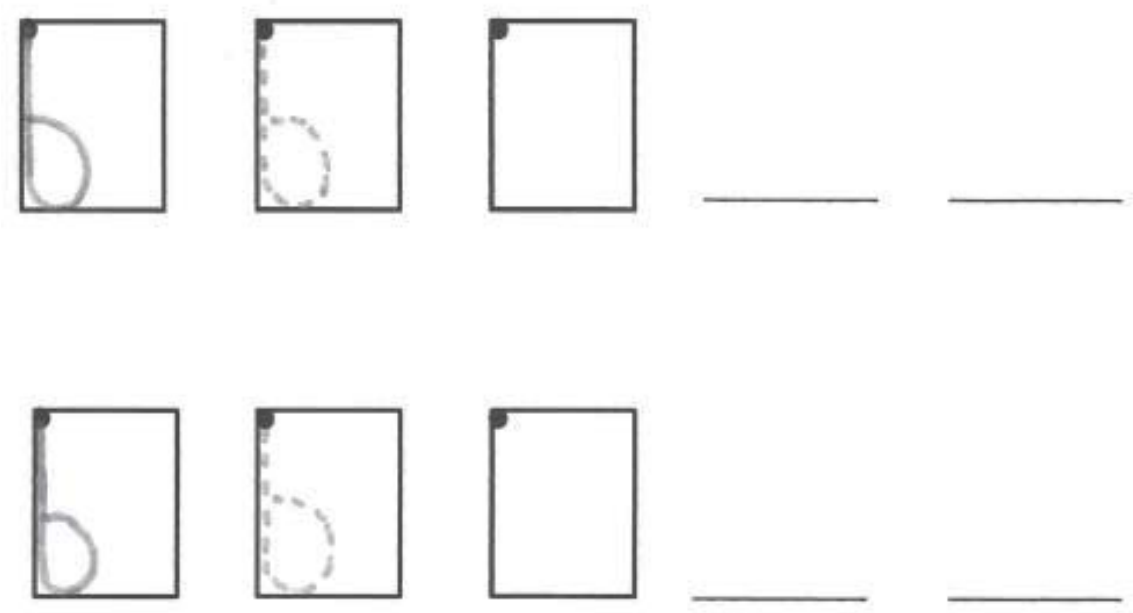

Coloca esta página en tu pizarra personal. Practica. Cuando estés listo, escribe los números con lápiz en el papel.

© 2013 Common Core, Inc. Todos los derechos reservados. commoncore.org.

Nombre _____ Fecha _____

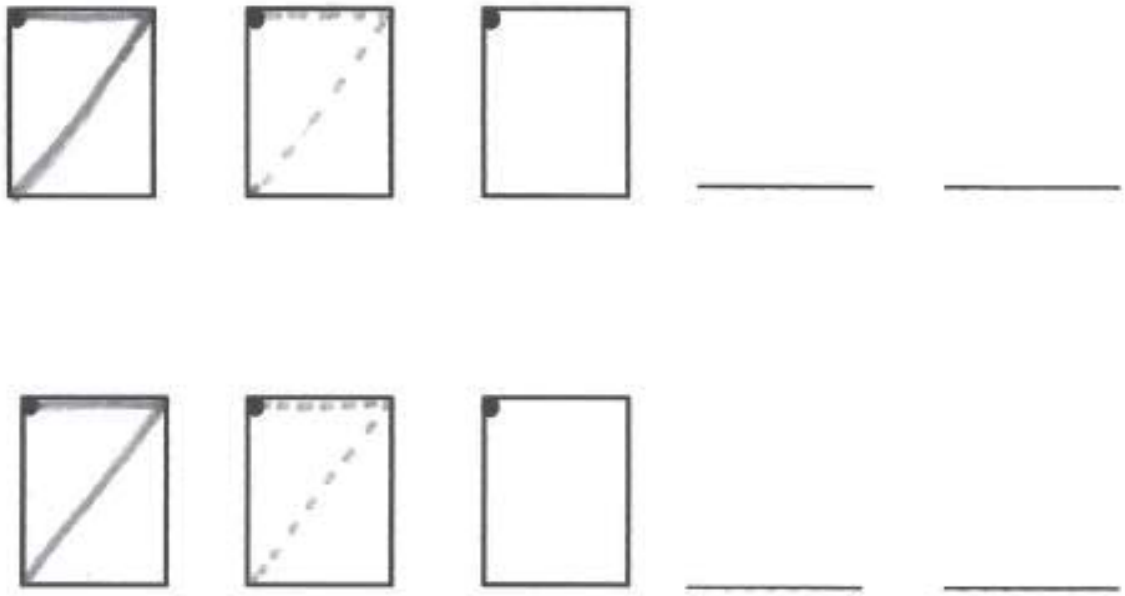

Coloca esta página en tu pizarra personal. Practica. Cuando estés listo, escribe los números con lápiz en el papel.

© 2013 Common Core, Inc. Todos los derechos reservados. commoncore.org.

Nombre _____ Fecha _____

Coloca esta página en tu pizarra personal. Practica. Cuando estés listo, escribe los números con lápiz en el papel.

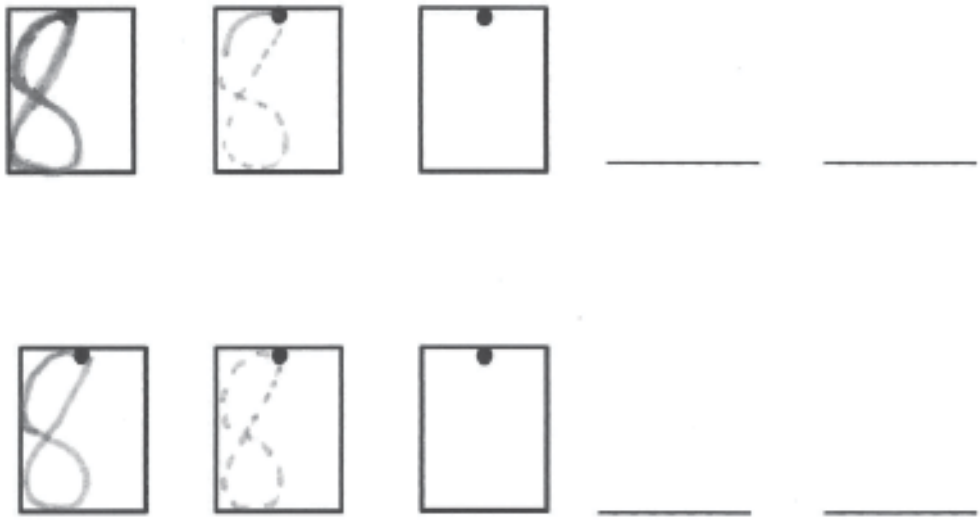

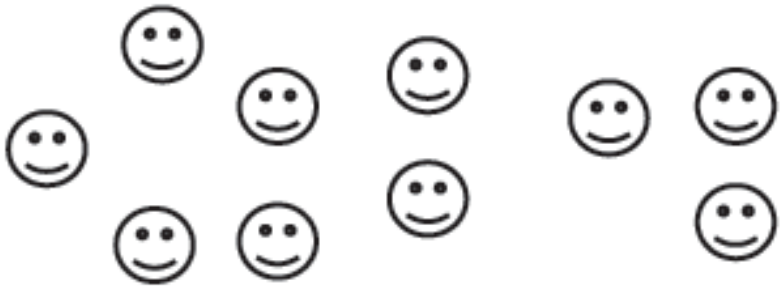

Colorea 8 caras felices con tu marcador.
Encierra en un círculo un grupo diferente de 8 caras felices.

© 2013 Common Core, Inc. Todos los derechos reservados. commoncore.org.

Nombre _____ Fecha _____

Coloca esta página en tu pizarra personal. Practica. Cuando estés listo, utiliza tu lápiz para escribir los números en el papel.

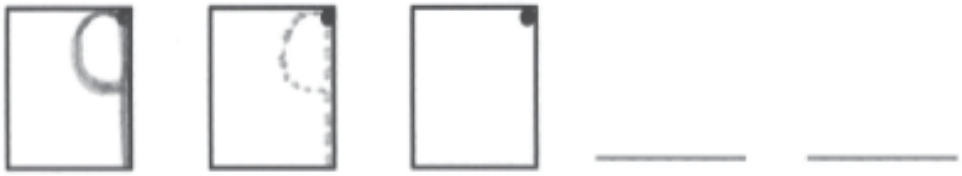

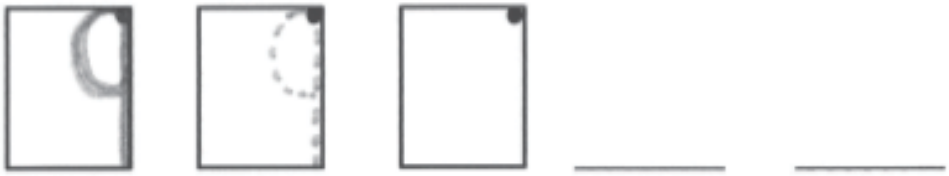

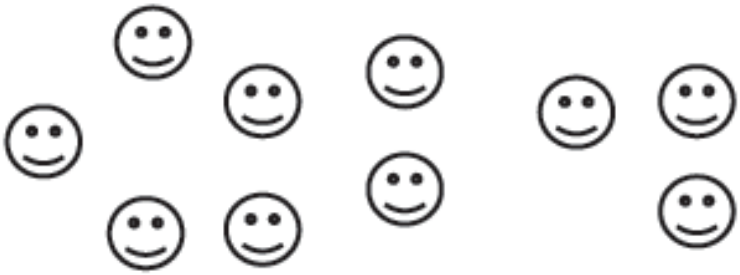

Colorea 9 caras felices con tu marcador.
Encierra en un círculo un grupo diferente de 9 caras felices.

© 2013 Common Core, Inc. Todos los derechos reservados. commoncore.org.

Nombre _____ Fecha _____

Coloca esta página en tu pizarra personal. Practica. Cuando estés listo, escribe los números con lápiz en el papel.

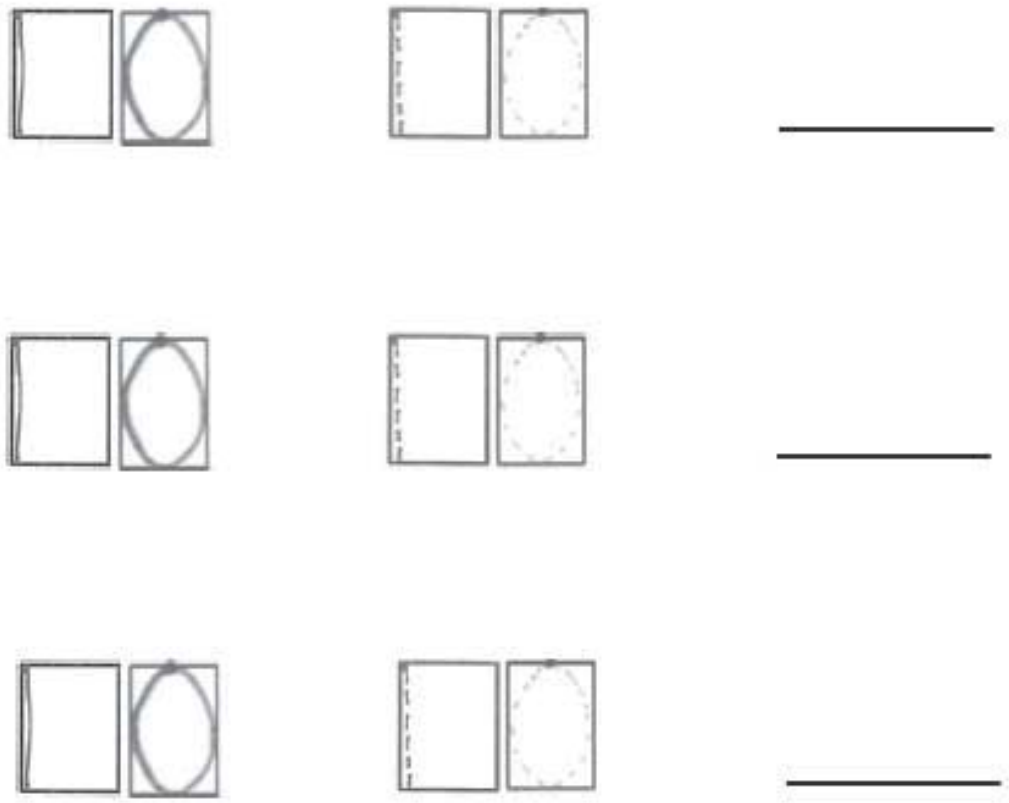

© 2013 Common Core, Inc. Todos los derechos reservados. commoncore.org.

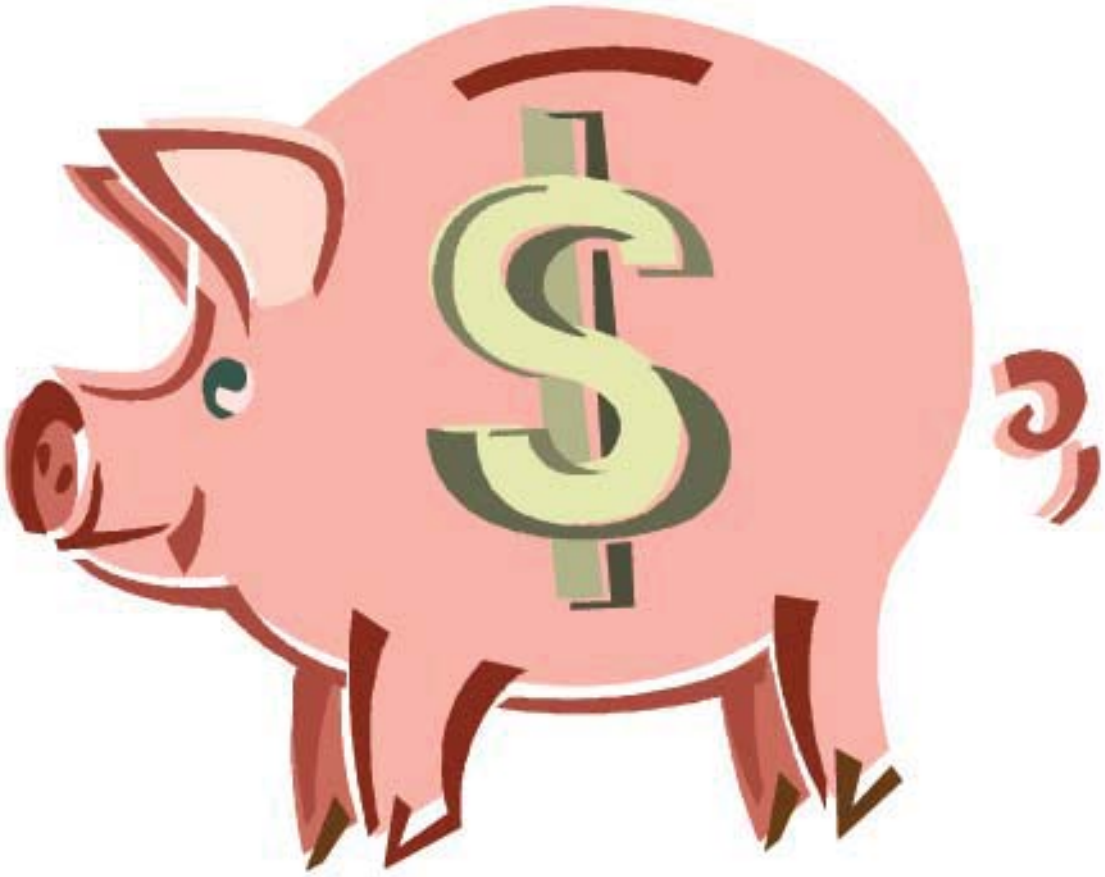

© 2013 Common Core, Inc. Todos los derechos reservados. commoncore.org.

Nombre _____ Fecha _____

Dibuja 1 más y escribe cuántos hay en cada recuadro.

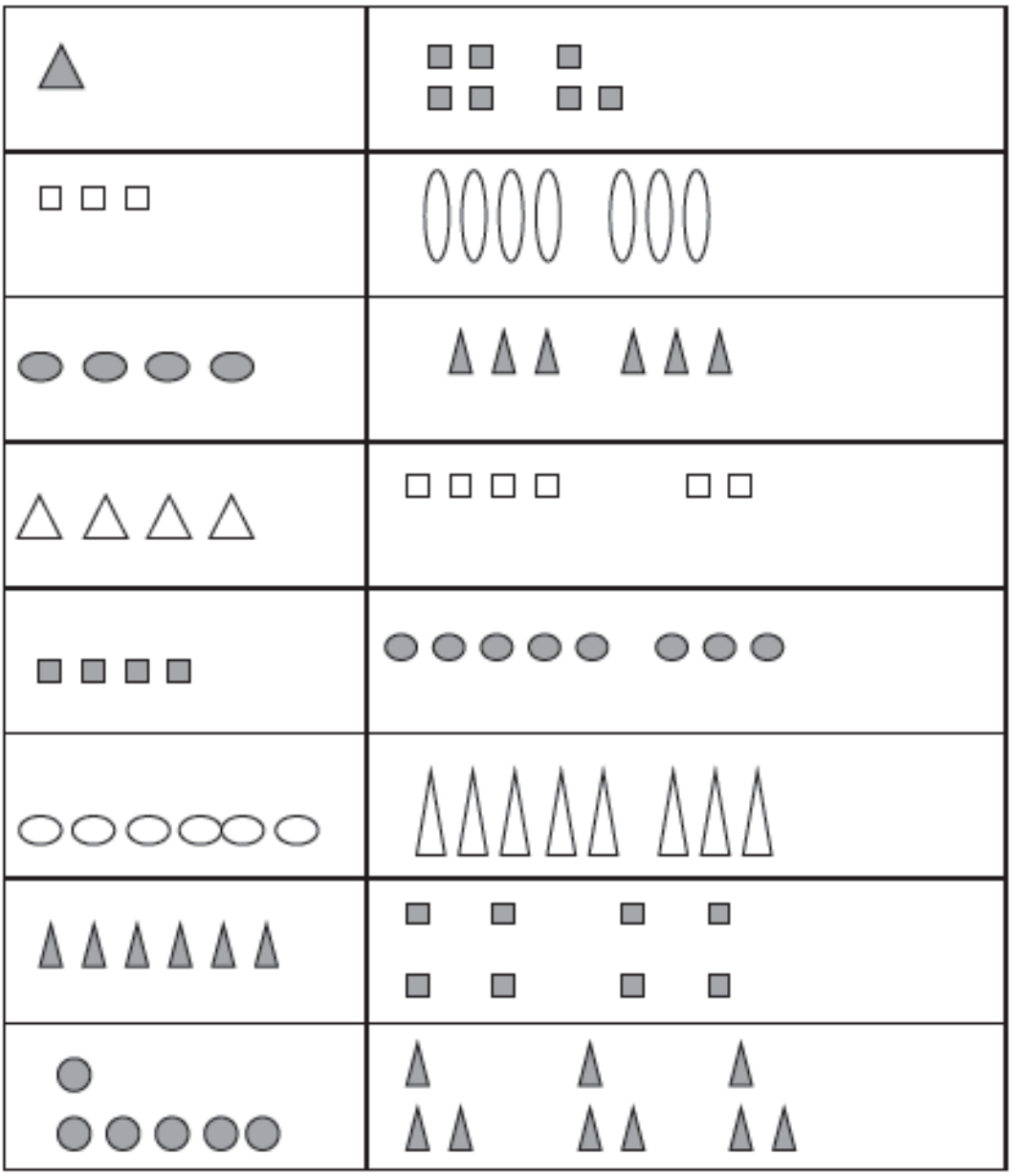

© 2013 Common Core, Inc. Todos los derechos reservados. commoncore.org.

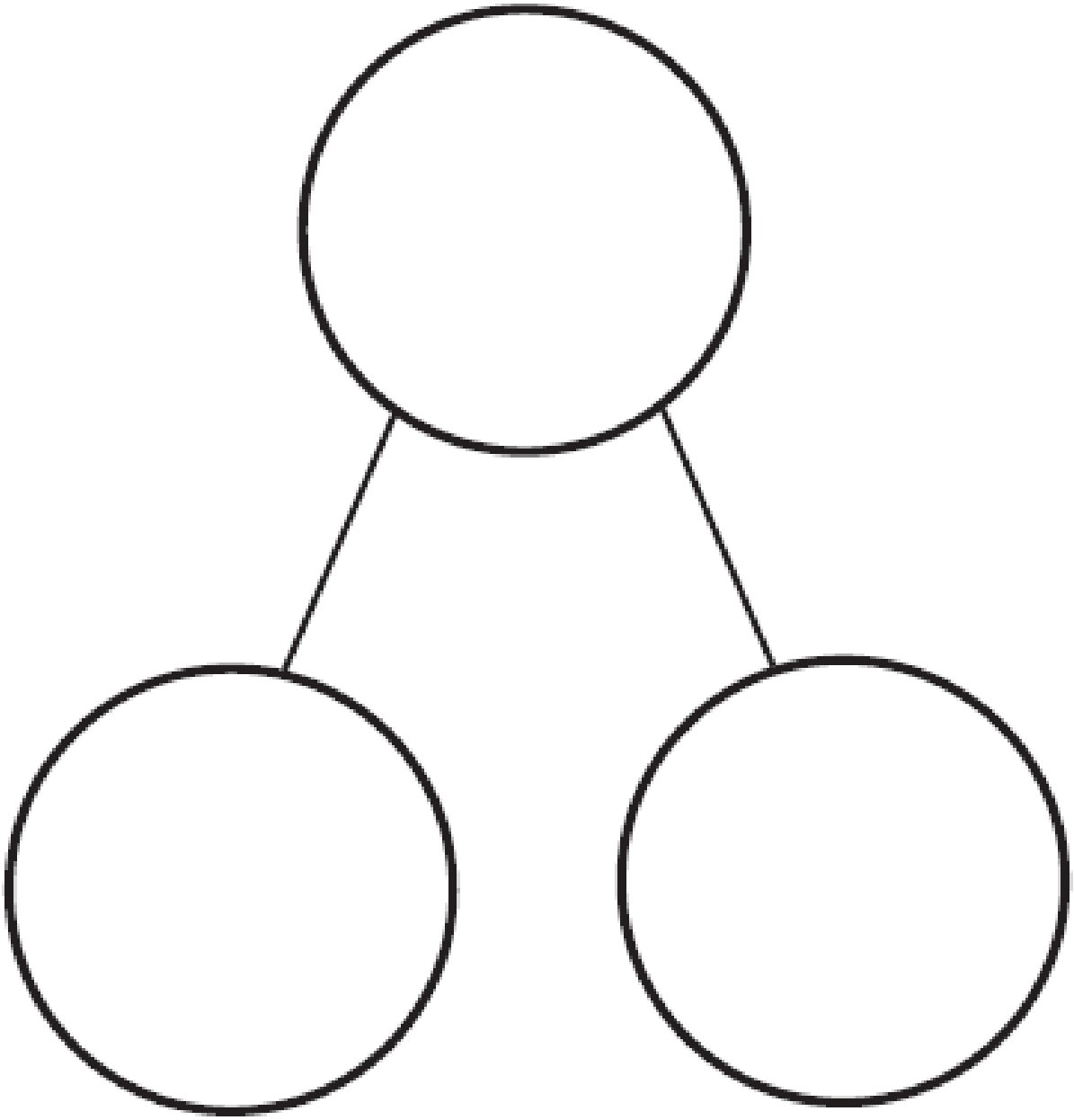

© 2013 Common Core, Inc. Todos los derechos reservados. commoncore.org.

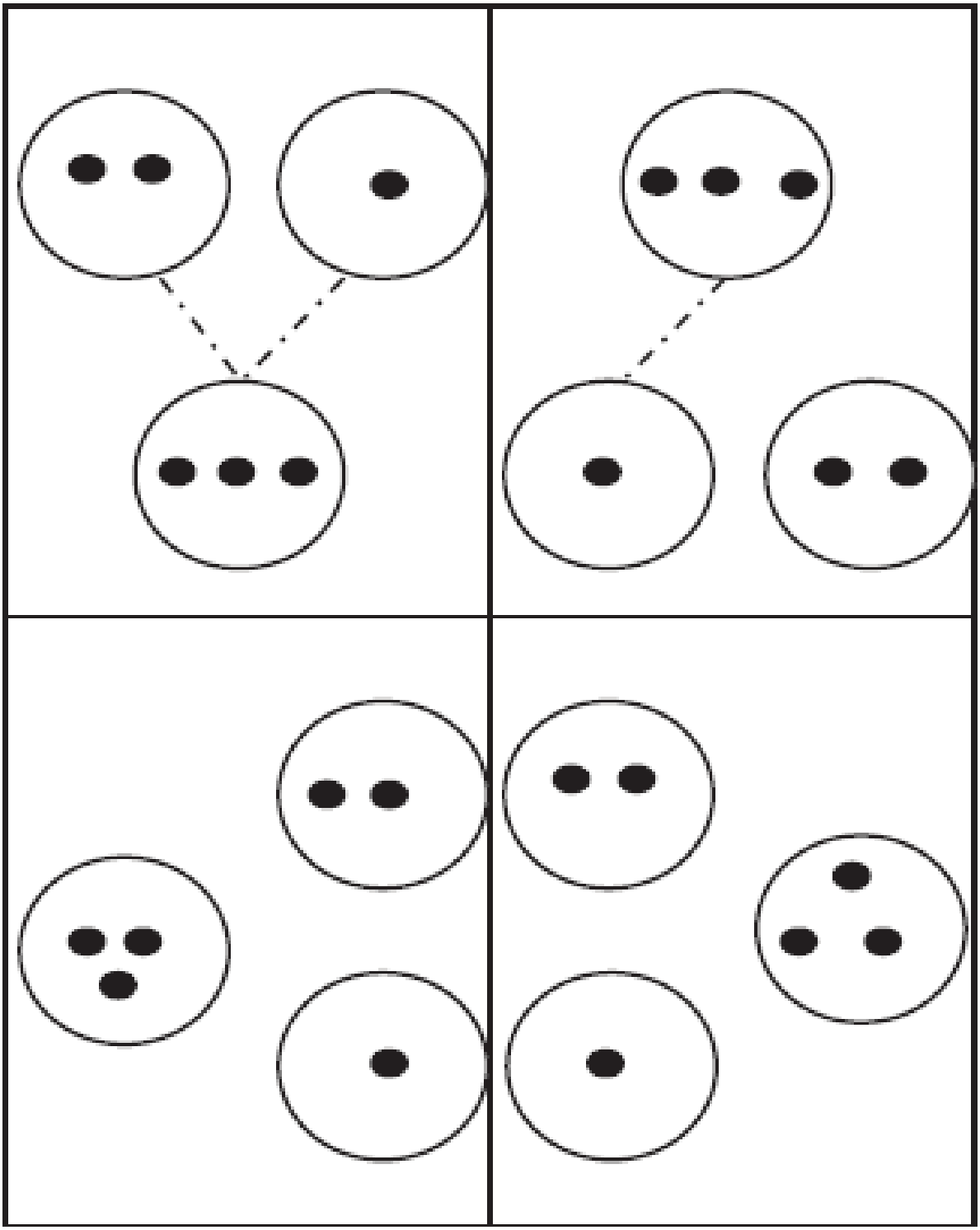

© 2013 Common Core, Inc. Todos los derechos reservados. commoncore.org.

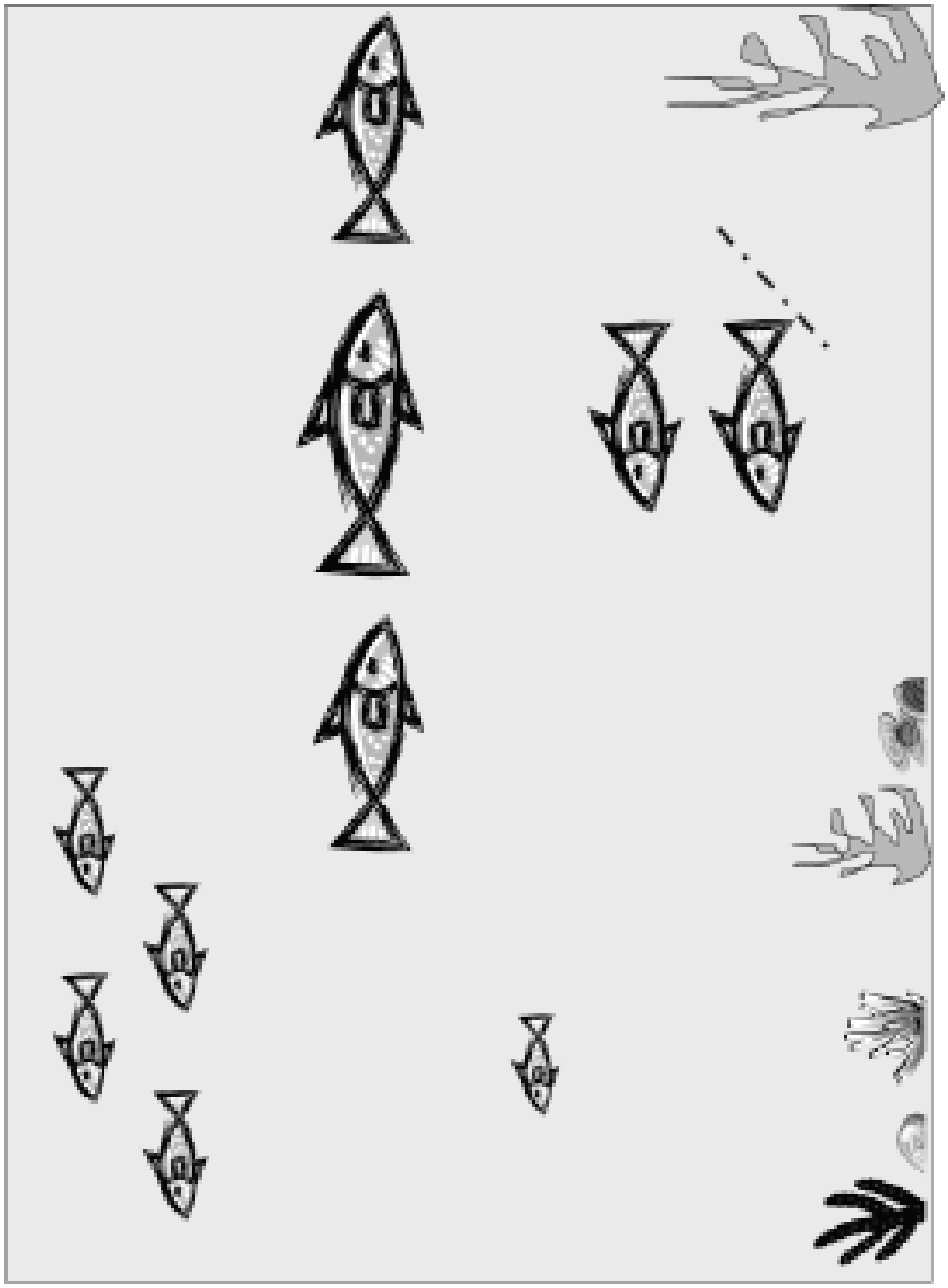

© 2013 Common Core, Inc. Todos los derechos reservados. commoncore.org.

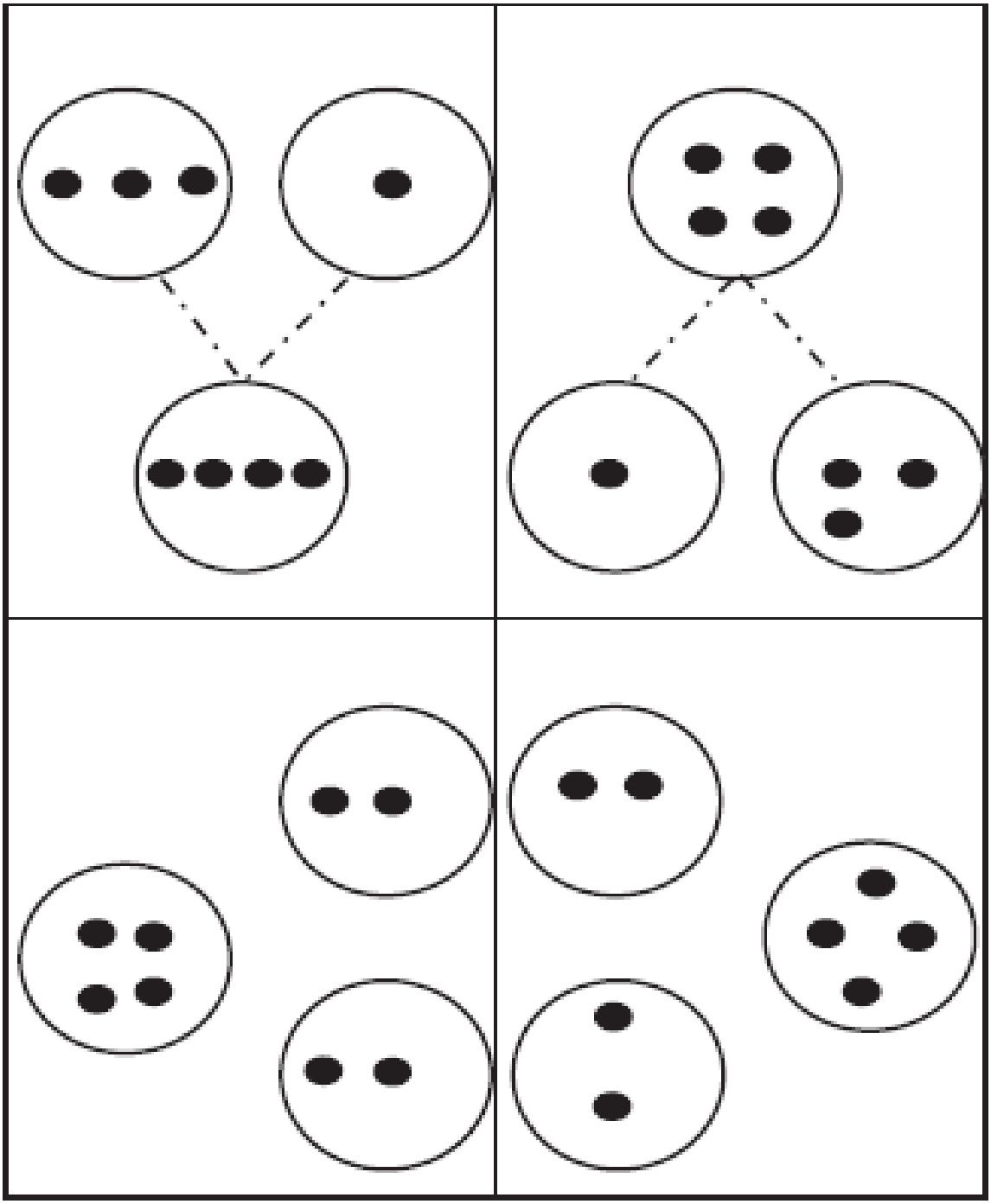

Dibuja líneas para formar un vínculo numérico de 4.

© 2013 Common Core, Inc. Todos los derechos reservados. commoncore.org.

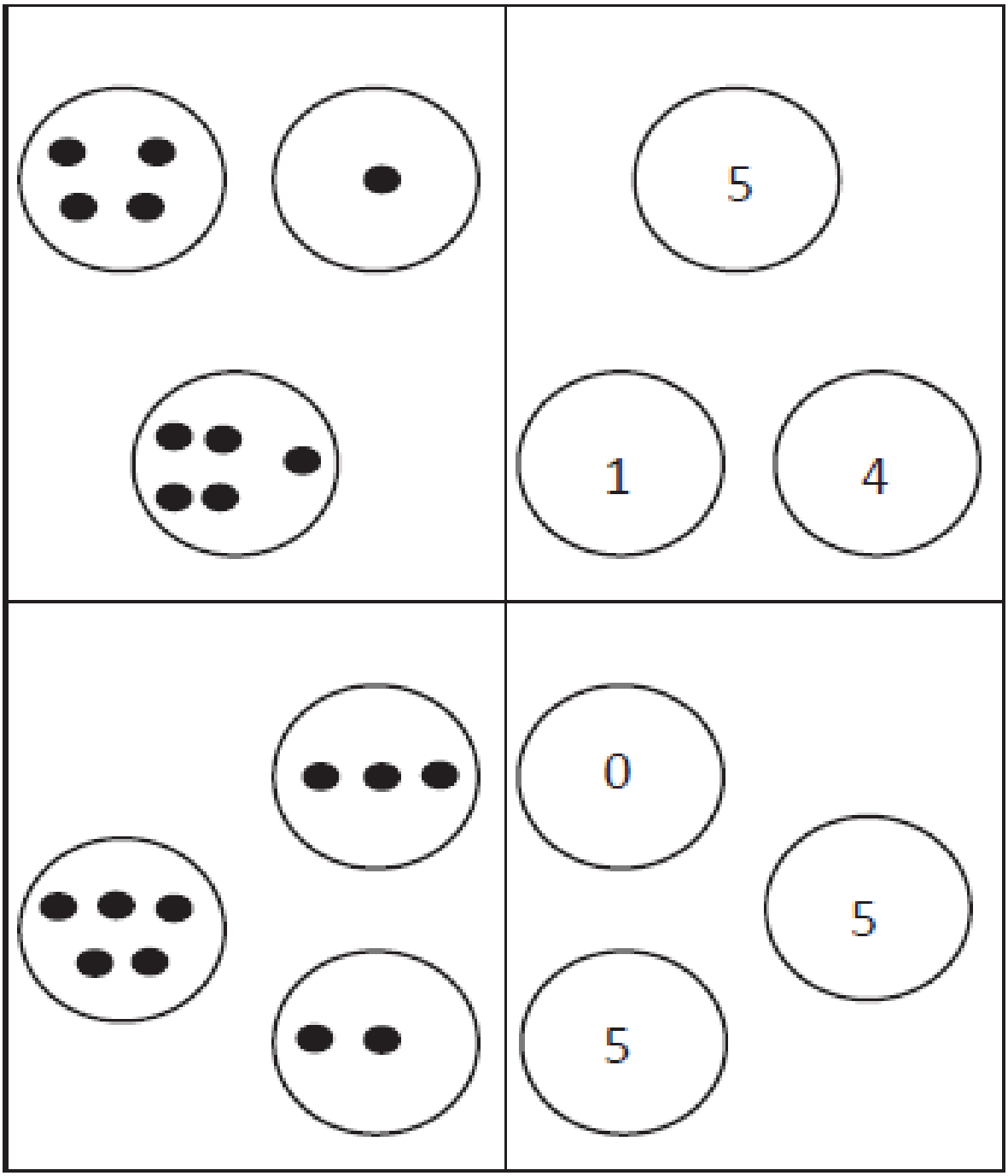

Dibuja líneas para formar un vínculo numérico de 5.

© 2013 Common Core, Inc. Todos los derechos reservados. commoncore.org.

Dibuja más círculos para formar 5.

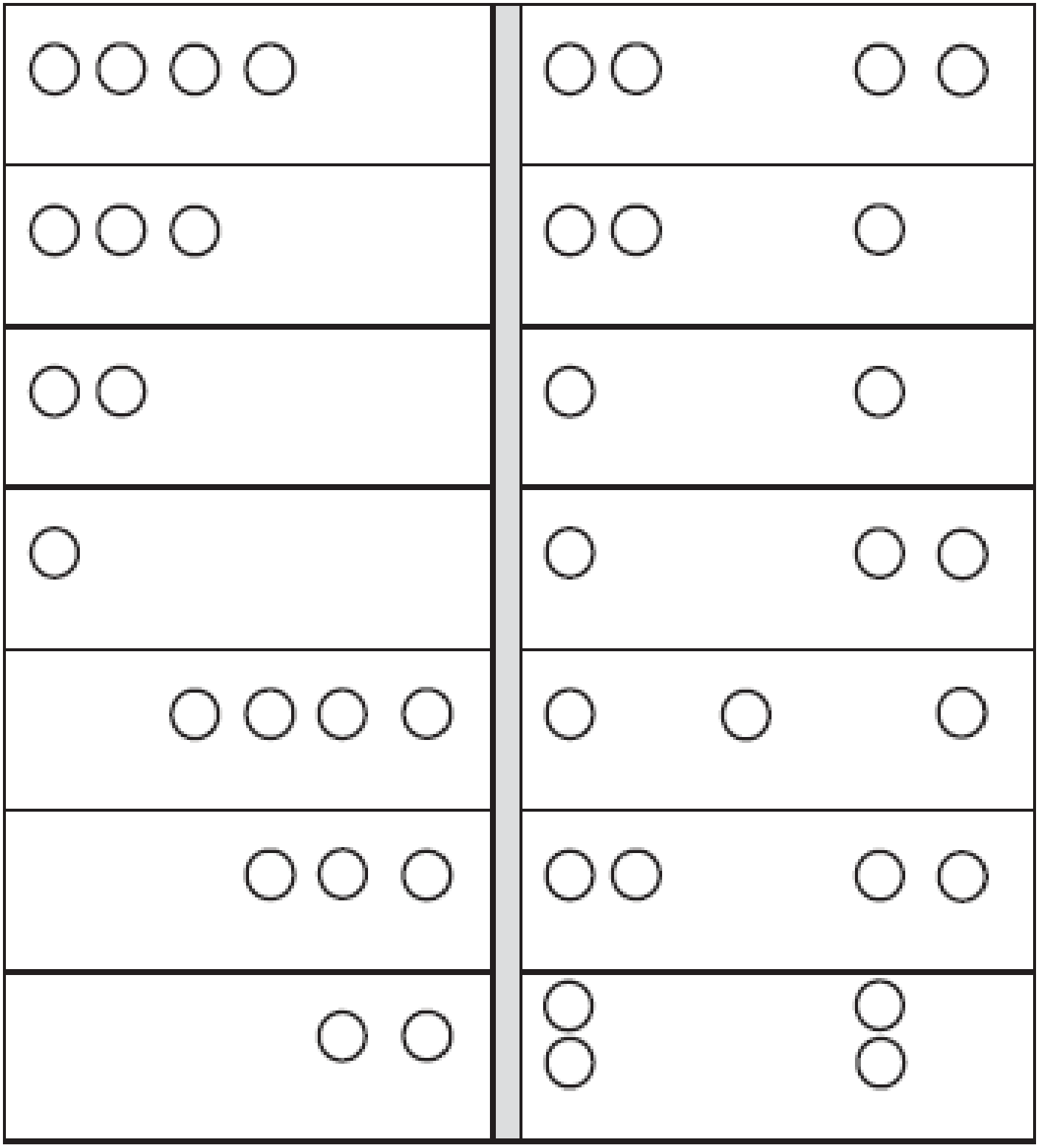

© 2013 Common Core, Inc. Todos los derechos reservados. commoncore.org.

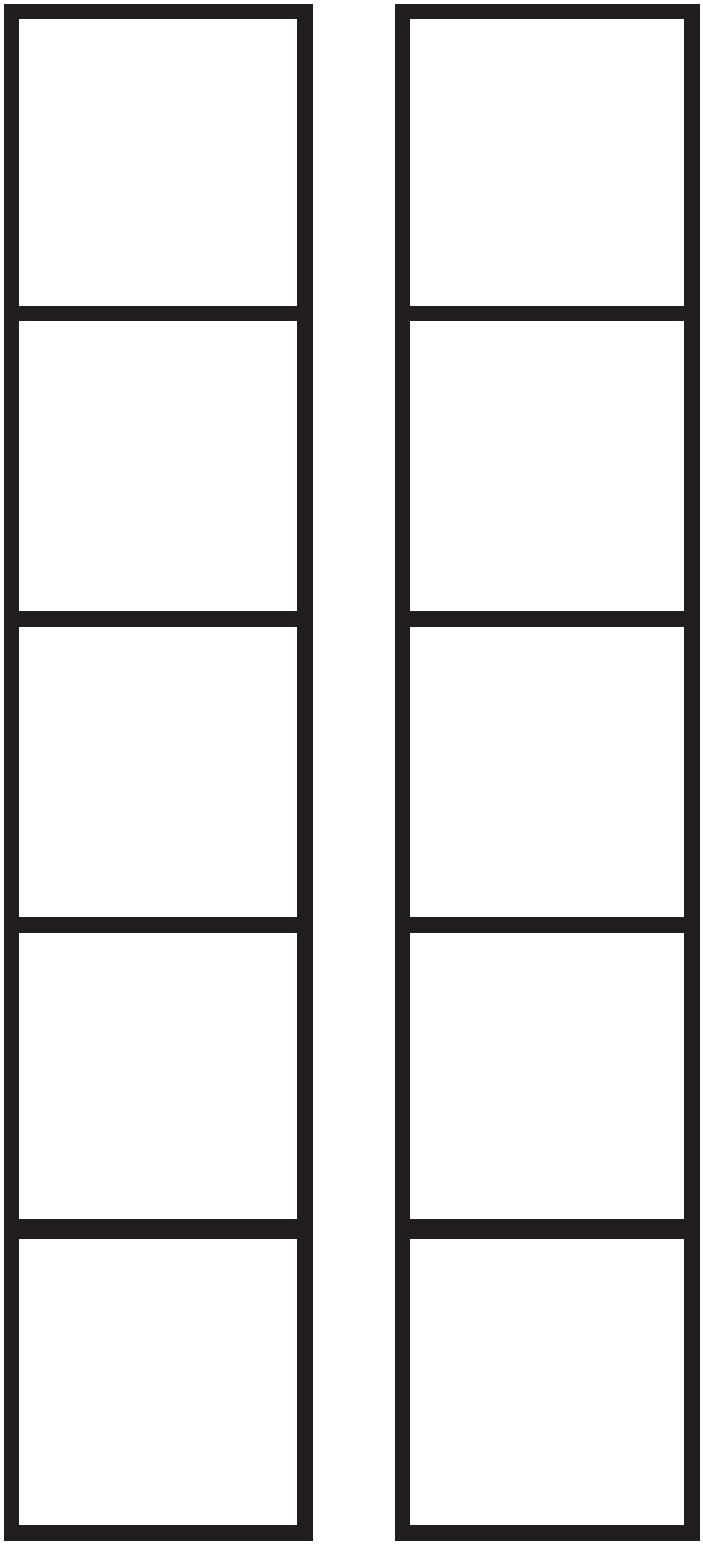

© 2013 Common Core, Inc. Todos los derechos reservados. commoncore.org.

Dibuja más círculos para formar 6.

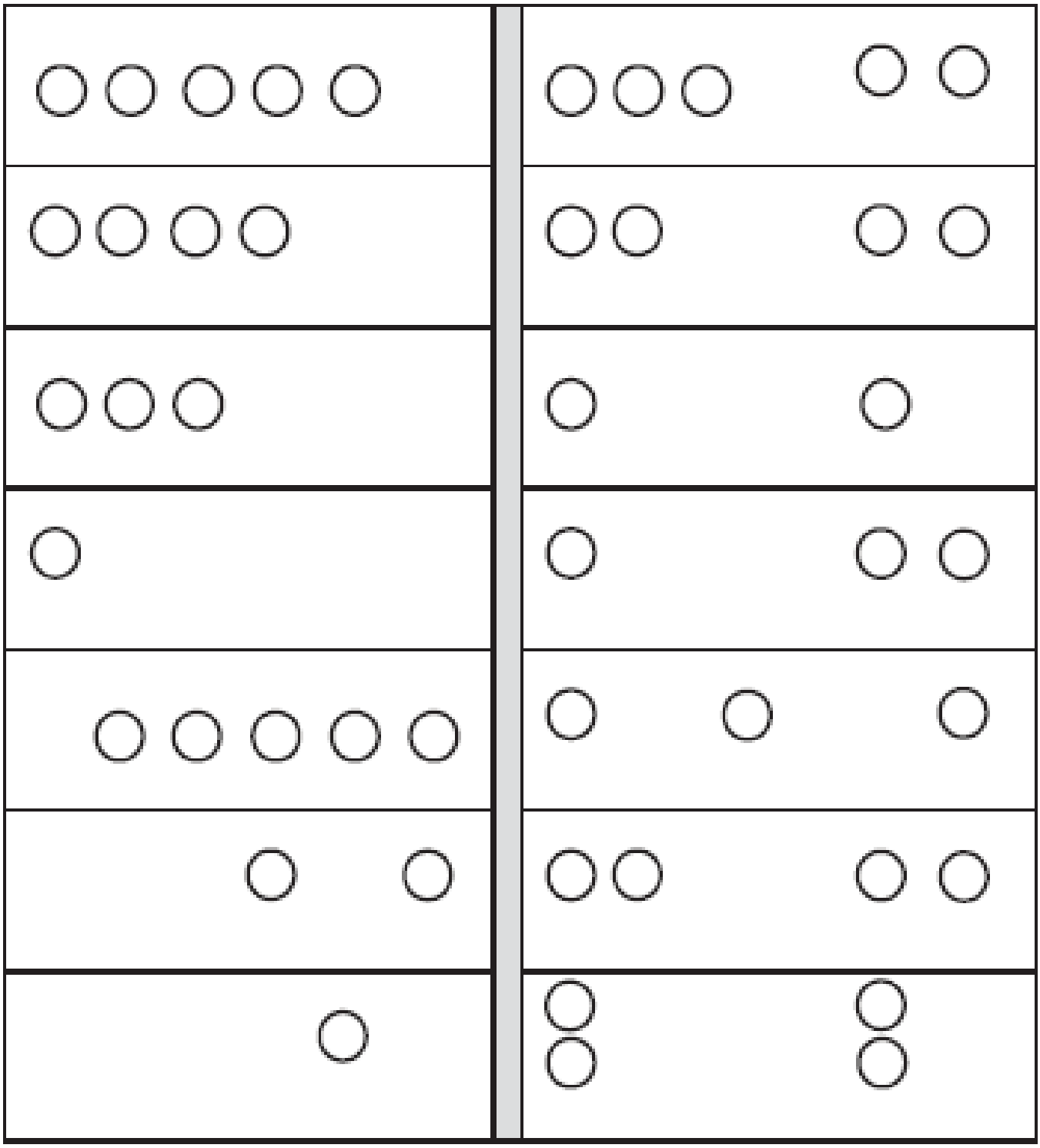

© 2013 Common Core, Inc. Todos los derechos reservados. commoncore.org.

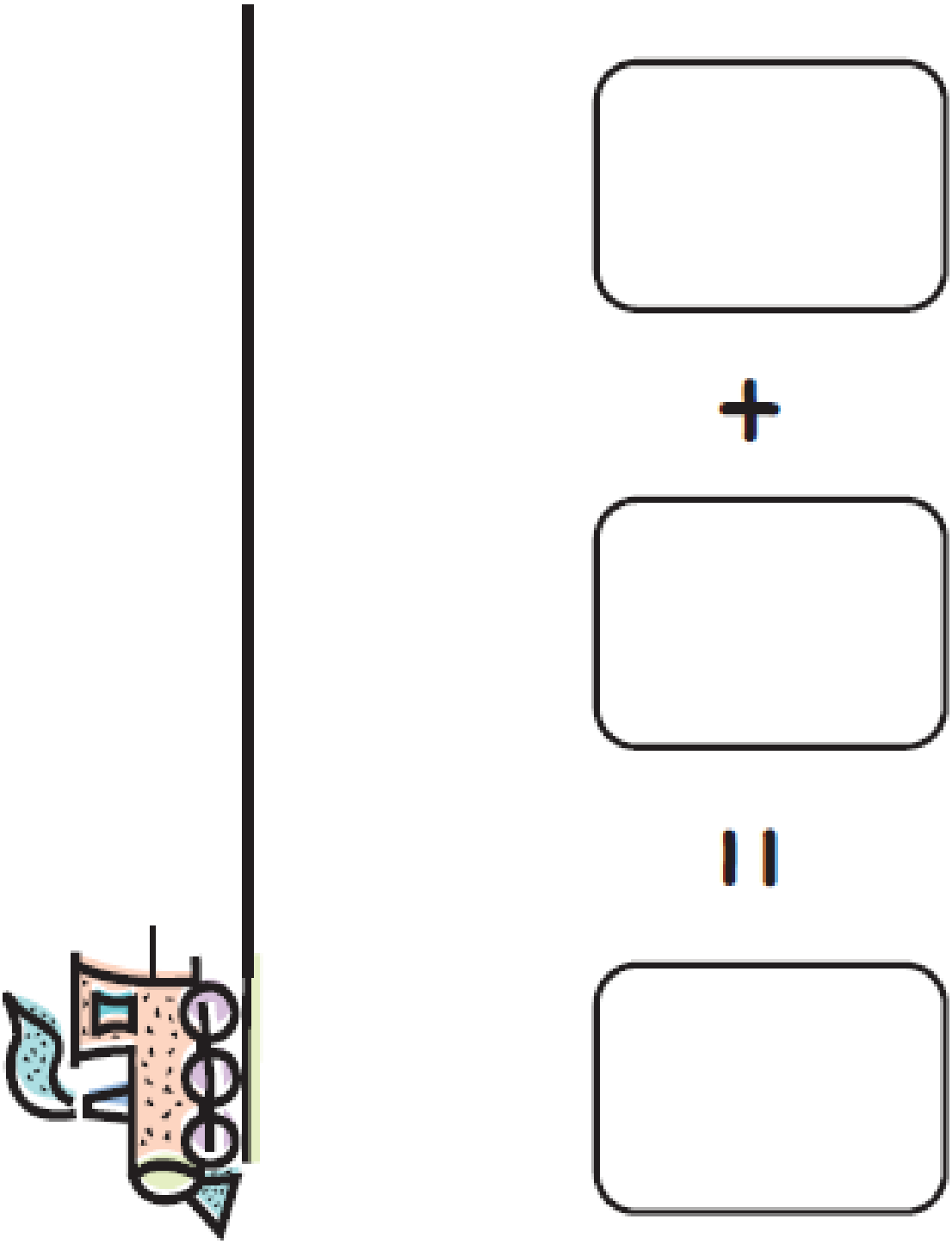

© 2013 Common Core, Inc. Todos los derechos reservados. commoncore.org.

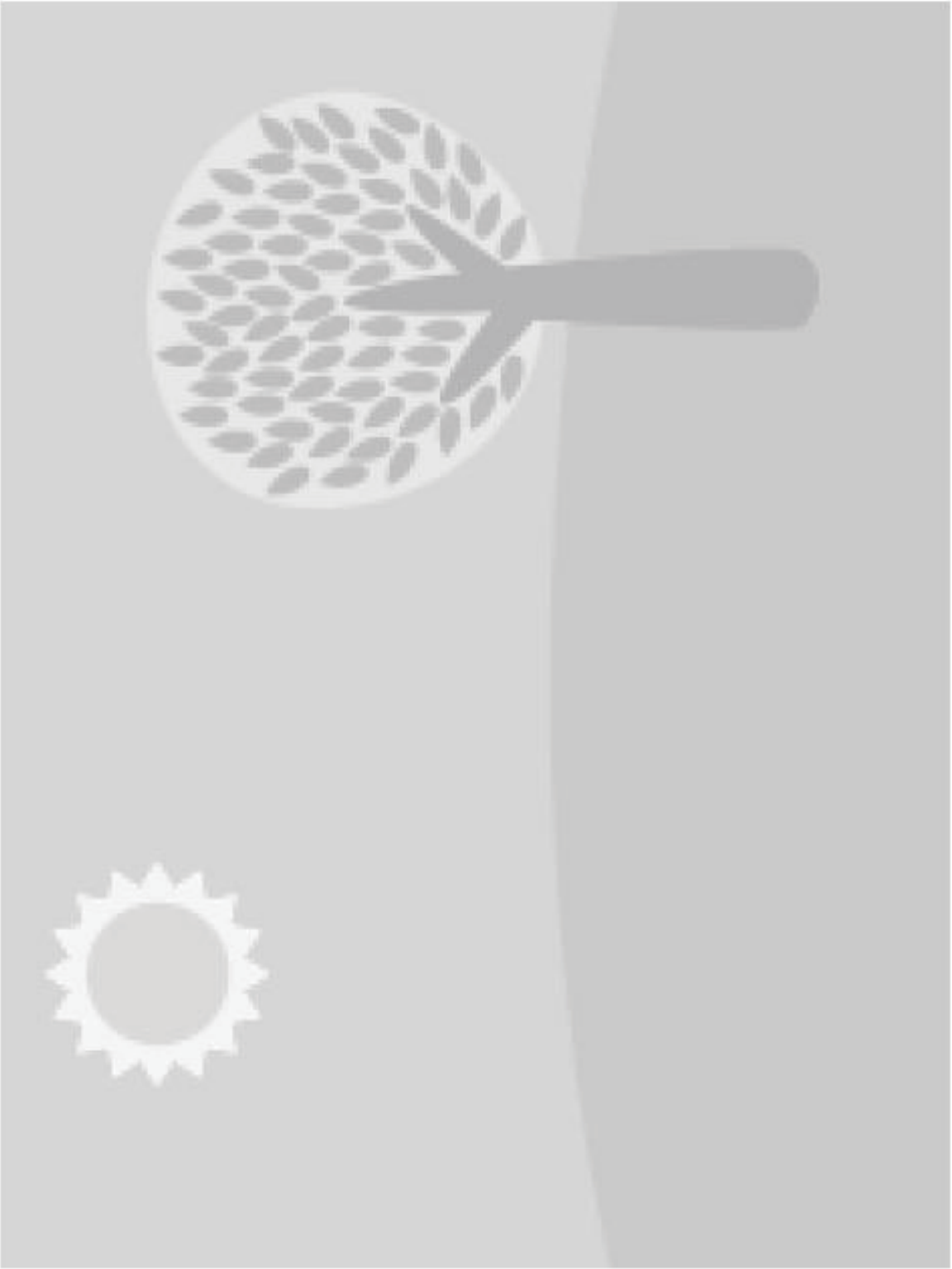

© 2013 Common Core, Inc. Todos los derechos reservados. commoncore.org.

Tacha 1 y escribe cuántos quedan.

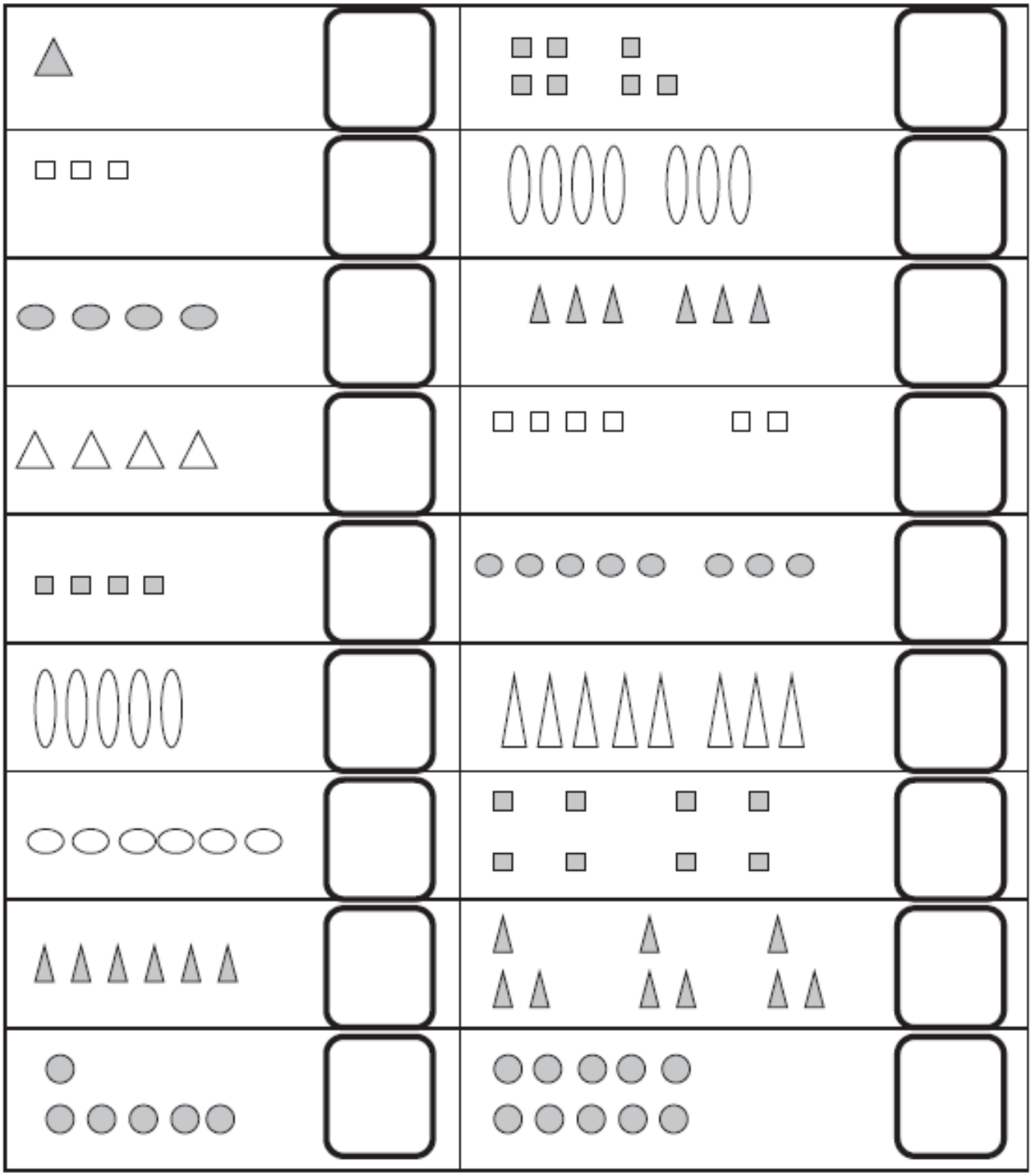

© 2013 Common Core, Inc. Todos los derechos reservados. commoncore.org.

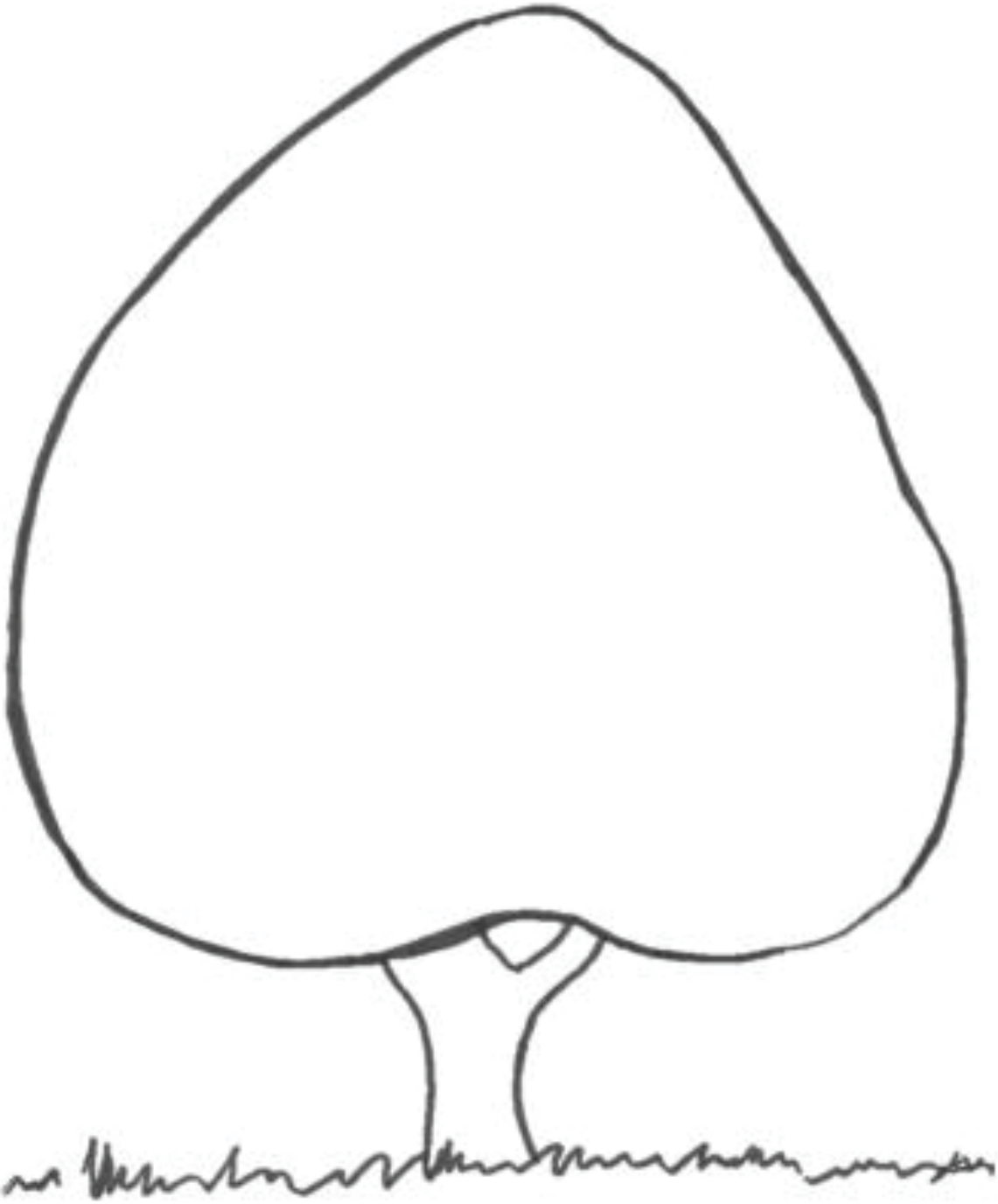

© 2013 Common Core, Inc. Todos los derechos reservados. commoncore.org.

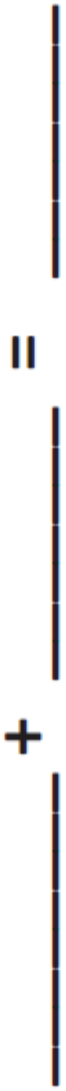

© 2013 Common Core, Inc. Todos los derechos reservados. commoncore.org.

Separa los números.

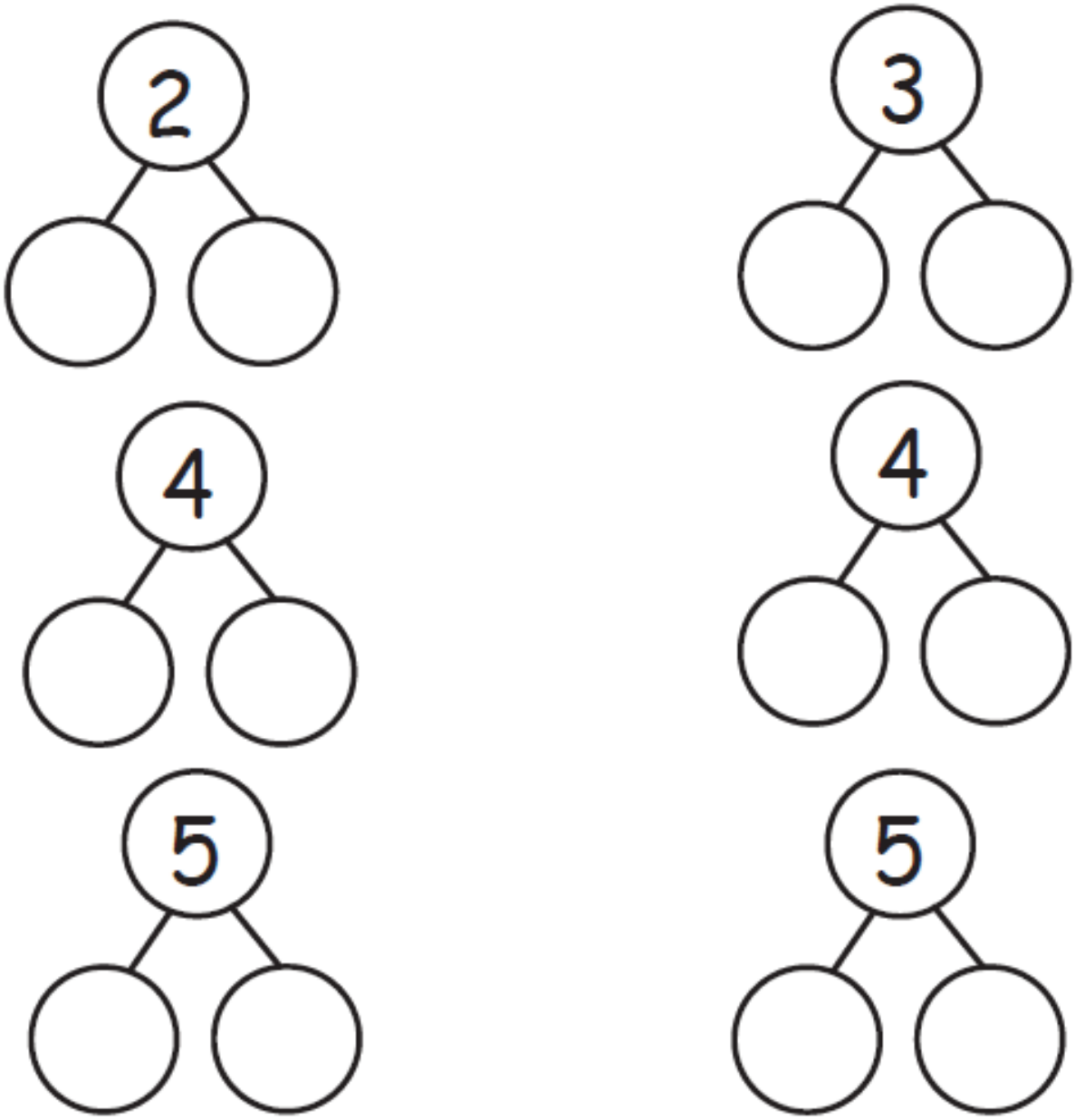

© 2013 Common Core, Inc. Todos los derechos reservados. commoncore.org.

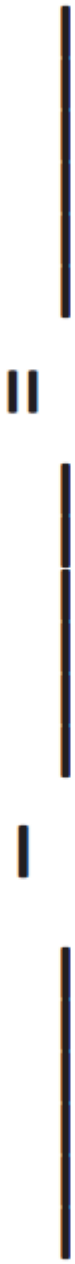

© 2013 Common Core, Inc. Todos los derechos reservados. commoncore.org.

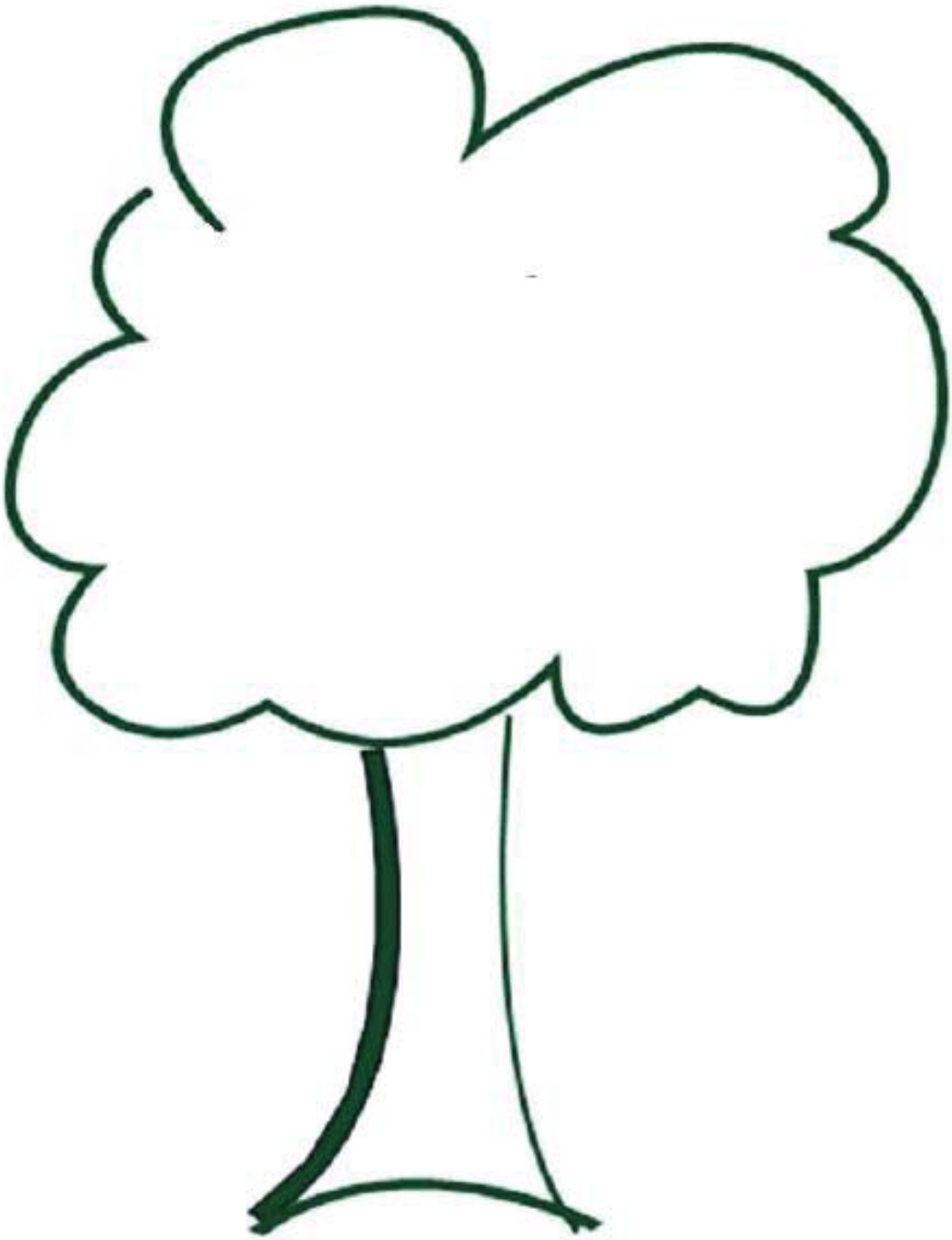

© 2013 Common Core, Inc. Todos los derechos reservados. commoncore.org.

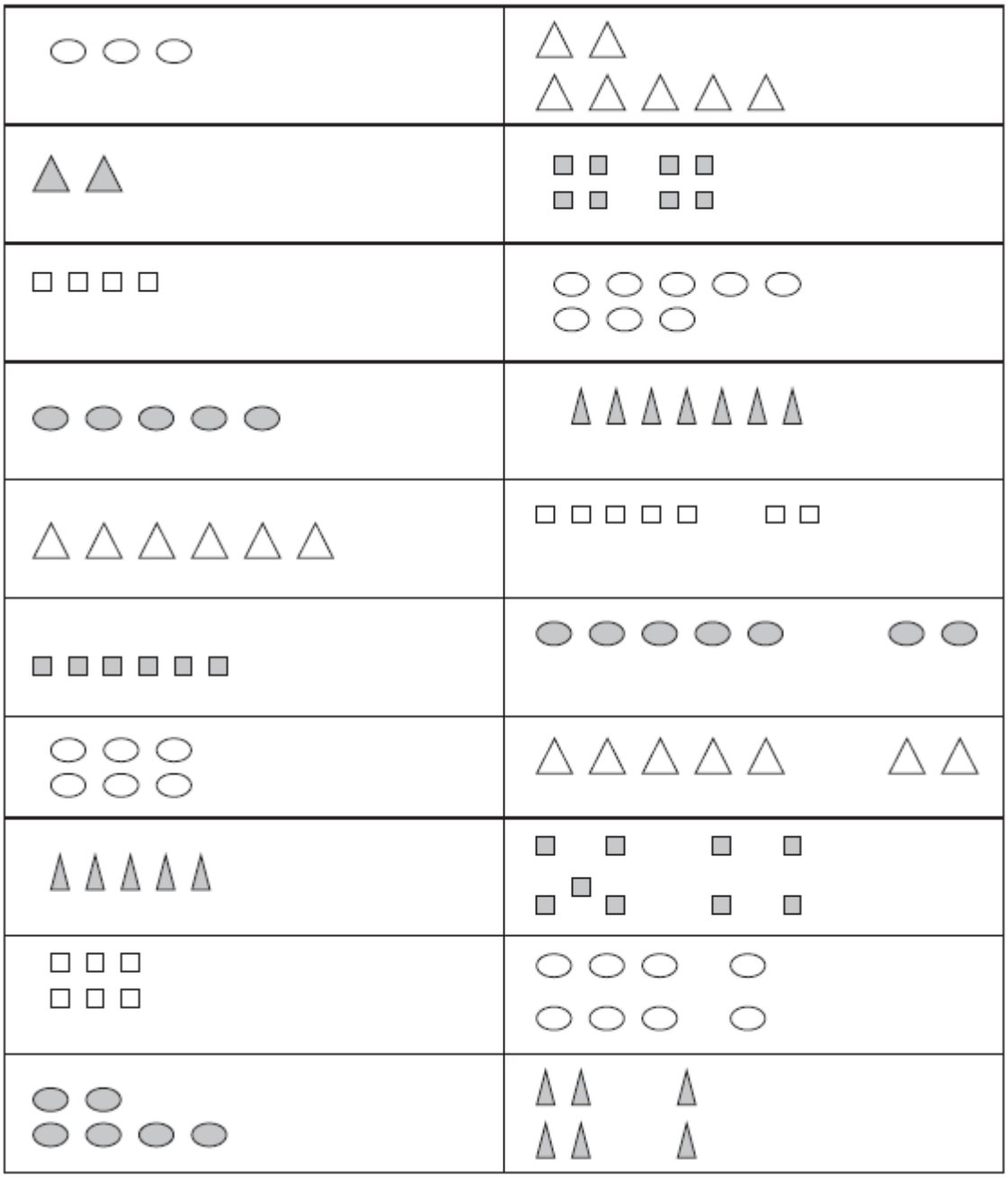

© 2013 Common Core, Inc. Todos los derechos reservados. commoncore.org.

_____ + _____ = 10

_____ + _____ = 10

_____ + _____ = 10

_____ + _____ = 10

_____ + _____ = 10

_____ + _____ = 10

_____ + _____ = 10

_____ + _____ = 10

_____ + _____ = 10

© 2013 Common Core, Inc. Todos los derechos reservados. commoncore.org.

Nombre_____ Fecha _____

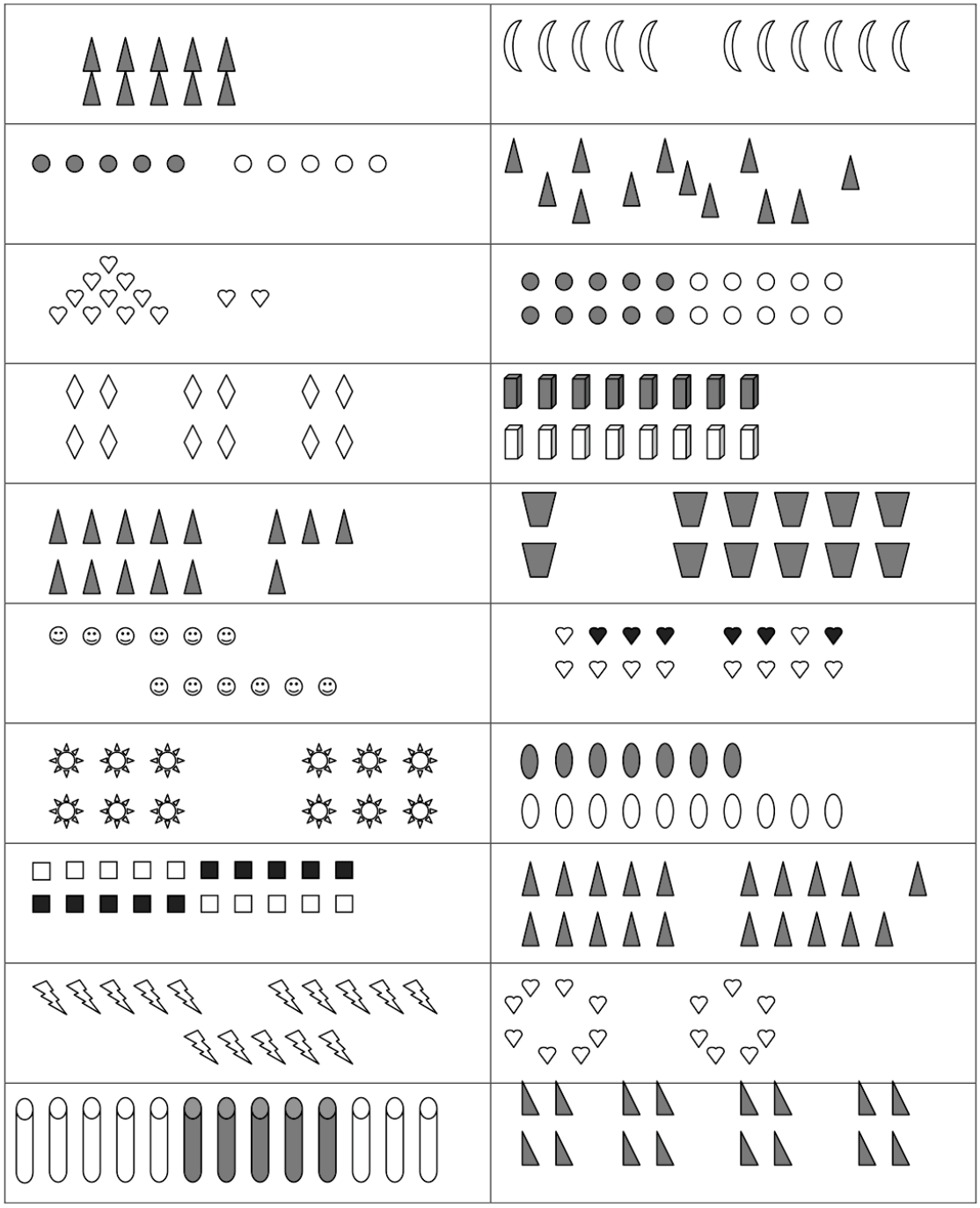

Encierra en un círculo un grupo de diez.

© 2013 Common Core, Inc. Some rights reserved. commoncore.org
This work is licensed under a Creative Commons Attribution-NonCommercial-ShareAlike 3.0 Unported License.

Nombre_____ Fecha _____

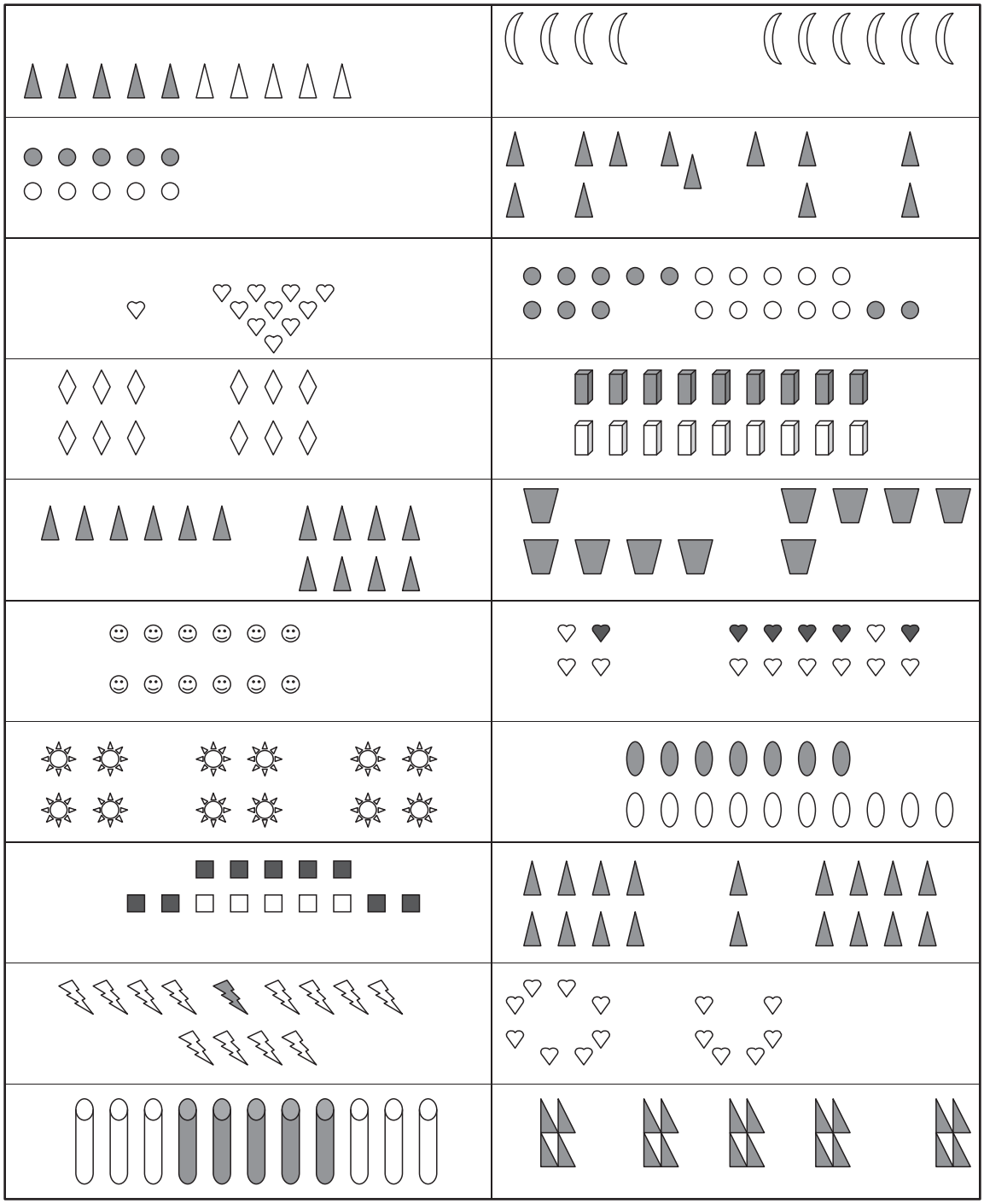

Encierra en un círculo los conjuntos de 10 unidades y dí cuantos conjuntos hay en total.

© 2013 Common Core, Inc. Some rights reserved. commoncore.org
This work is licensed under a Creative Commons Attribution-NonCommercial-ShareAlike 3.0 Unported License.

Nombre_____ Fecha _____

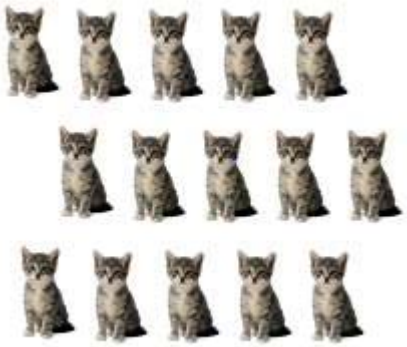

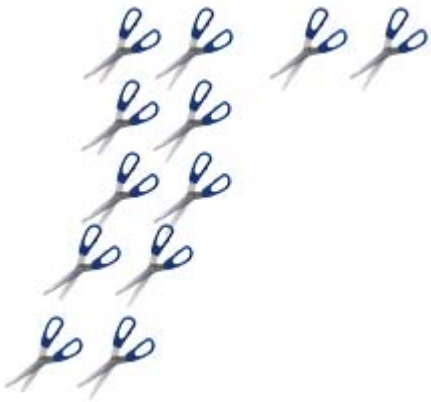

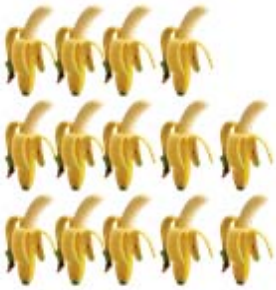

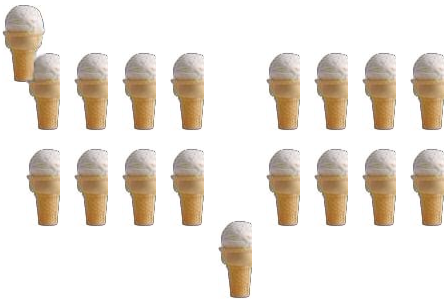

Cuenta los objetos en cada grupo y escribe el número.

© 2013 Common Core, Inc. Some rights reserved. commoncore.org
BY-NC-SA

Nombre_____ Fecha _____

Cuenta en voz baja y dibuja más figuras para que la cantidad se iguale al número.

14

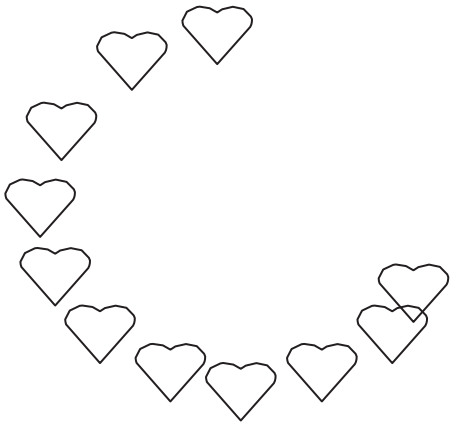

12

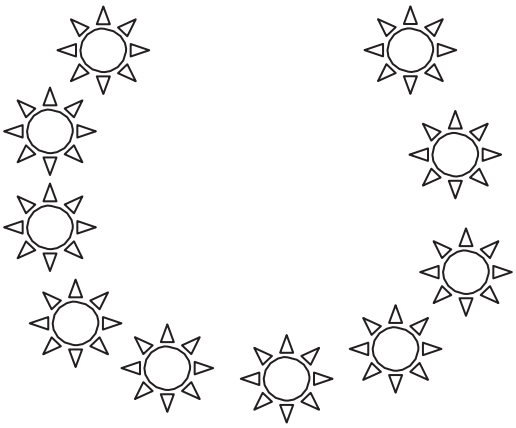

15

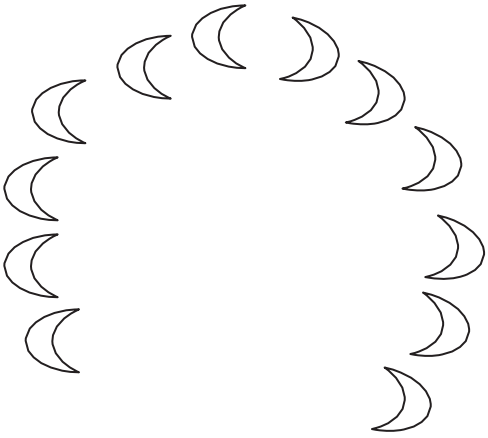

17

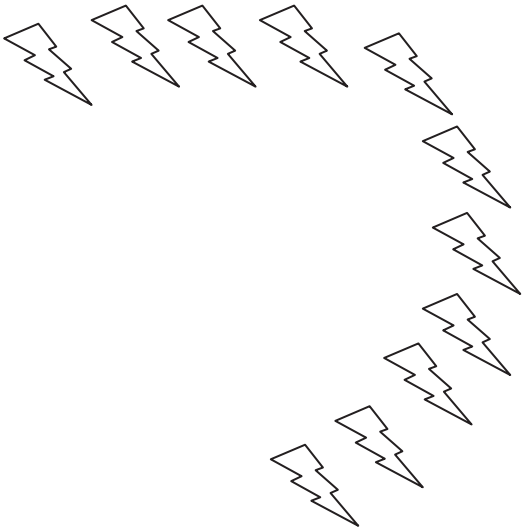

© 2013 Common Core, Inc. Some rights reserved. commoncore.org
This work is licensed under a Creative Commons Attribution-NonCommercial-ShareAlike 3.0 Unported License.

Cuenta en voz baja y dibuja más figuras para que la cantidad se iguale al número.

16

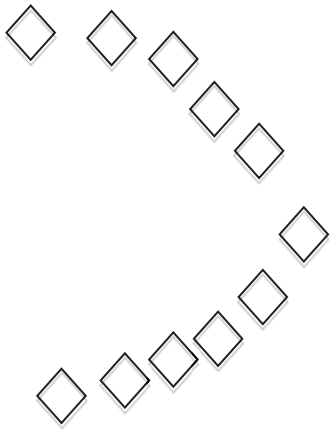

19

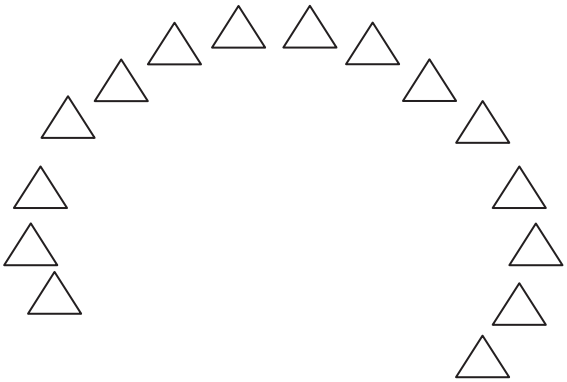

13

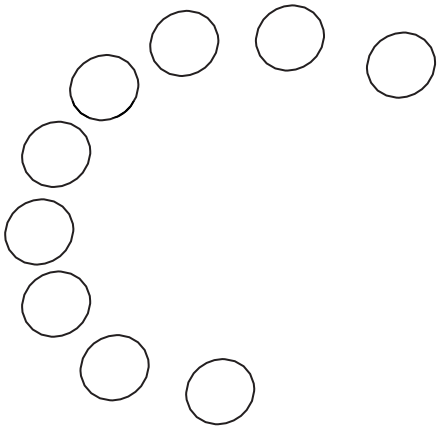

20

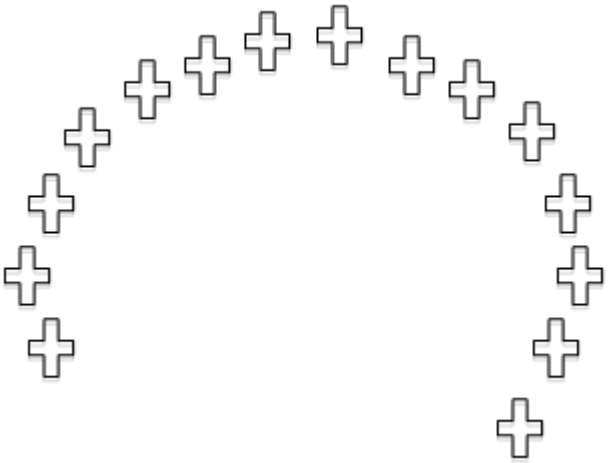

© 2013 Common Core, Inc. Some rights reserved. commoncore.org
This work is licensed under a Creative Commons Attribution-NonCommercial-ShareAlike 3.0 Unported License.

Rekenrek

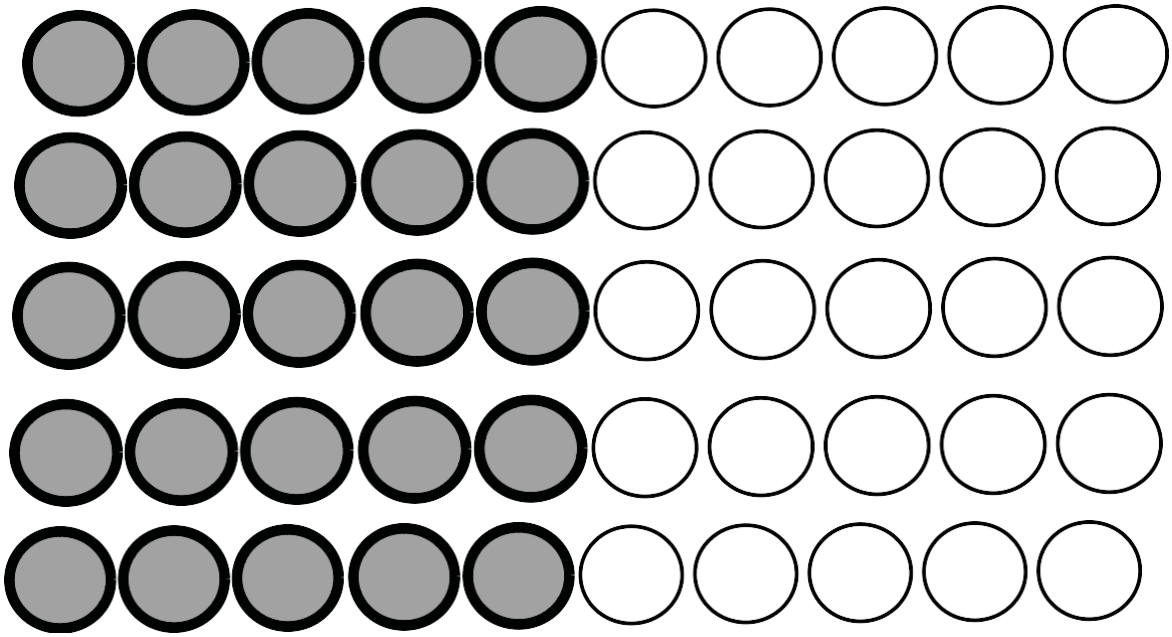

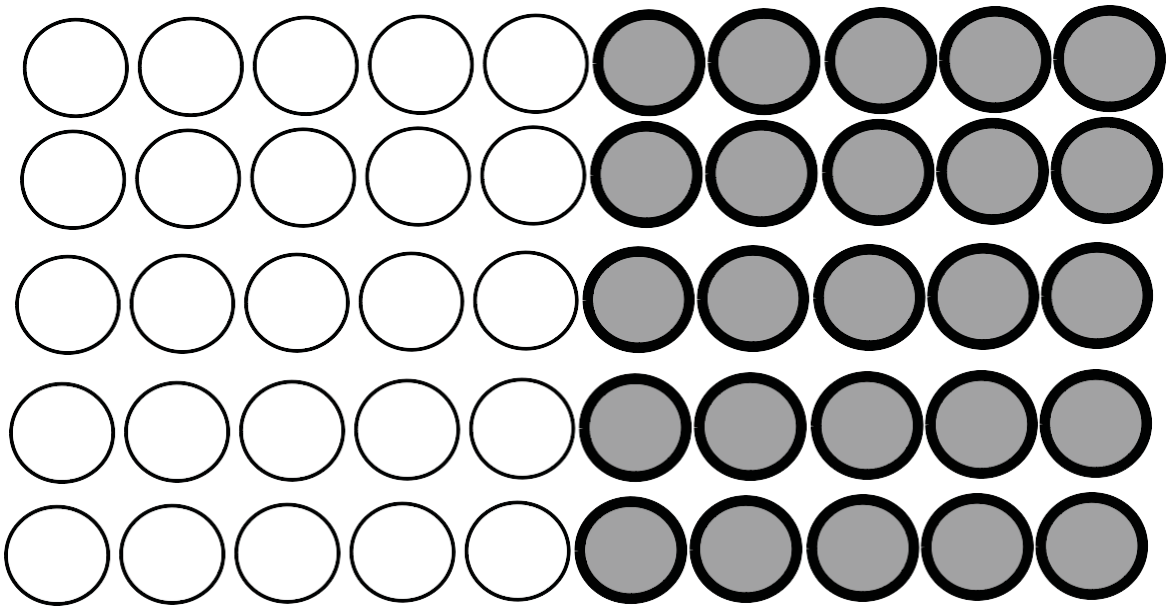

© 2013 Common Core, Inc. Some rights reserved. commoncore.org
This work is licensed under a Creative Commons Attribution-NonCommercial-ShareAlike 3.0 Unported License.

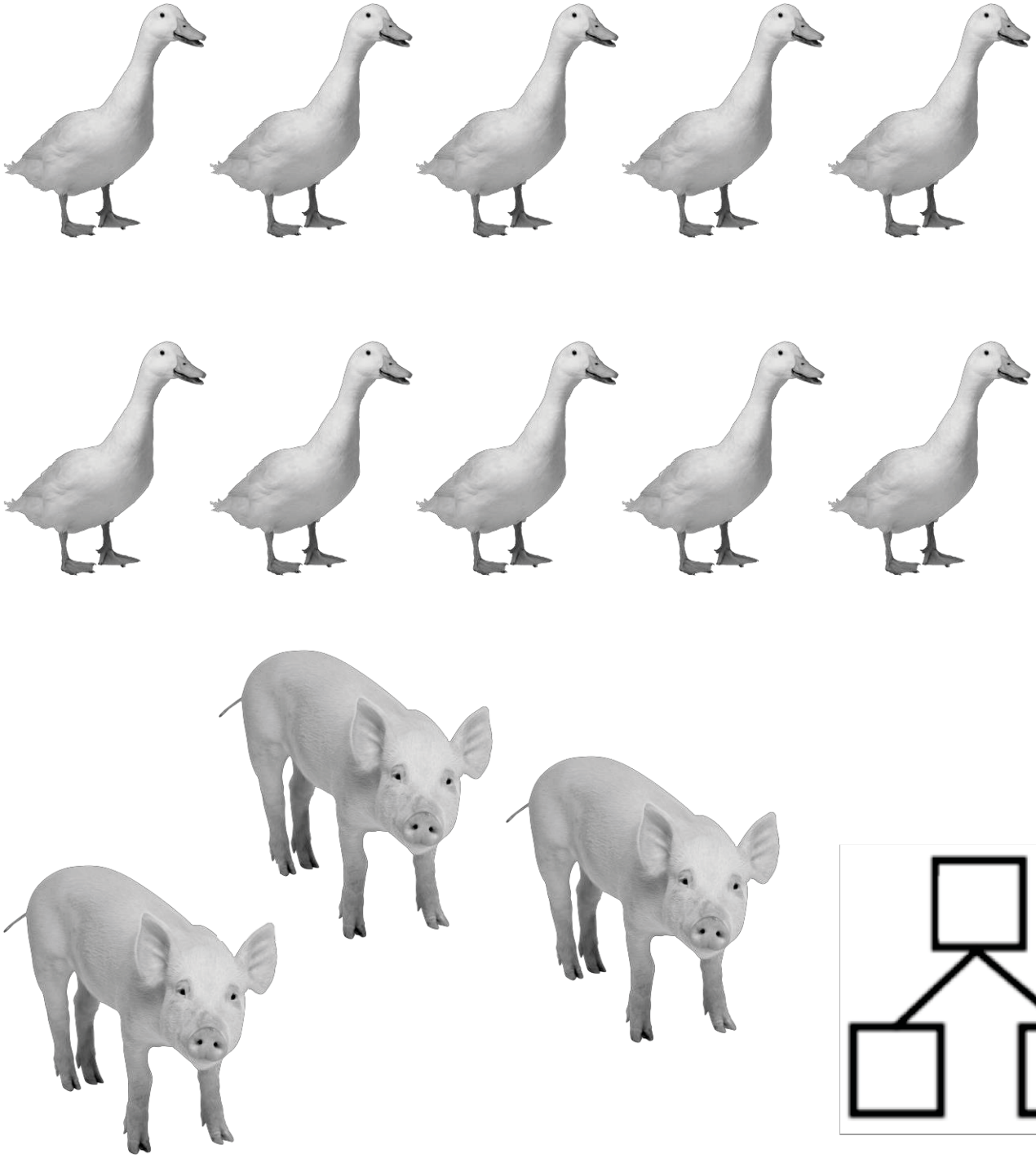

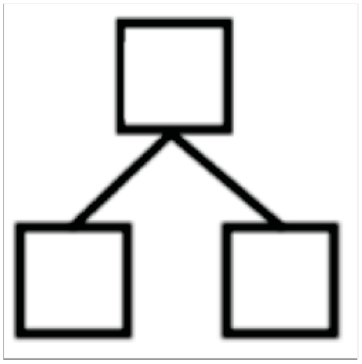

_____ _____ _____

© 2013 Common Core, Inc. Some rights reserved. commoncore.org

This work is licensed under a Creative Commons Attribution-NonCommercial-ShareAlike 3.0 Unported License.

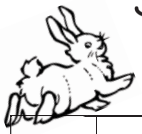

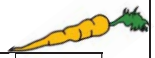

Jugador 1: _____

10	11	12	13	14	15	16	17	18	19	20

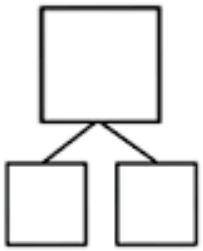

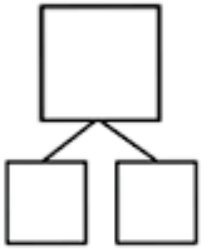

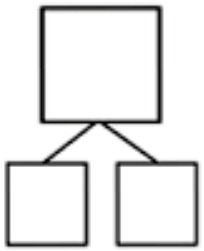

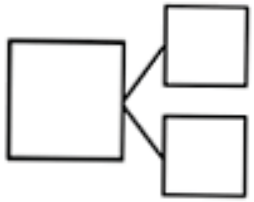

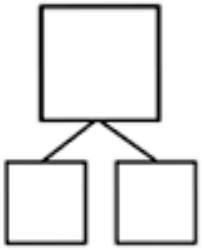

Jugador 2: _____

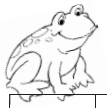

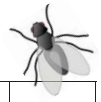

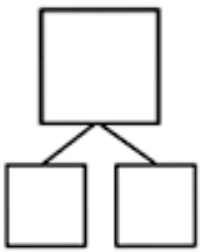

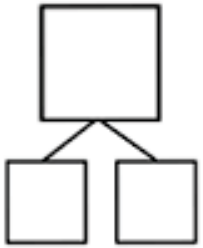

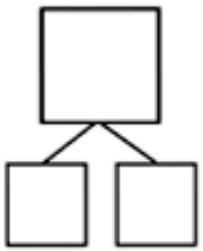

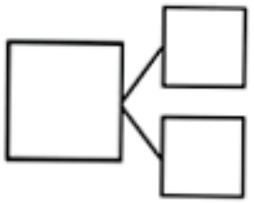

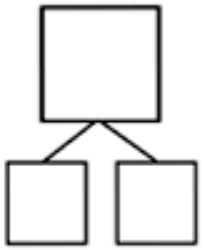

10	11	12	13	14	15	16	17	18	19	20

© 2013 Common Core, Inc. Some rights reserved. commoncore.org

BY-NC-SA This work is licensed under a Creative Commons Attribution-NonCommercial-ShareAlike 3.0 Unported License.

Más largo o más corto

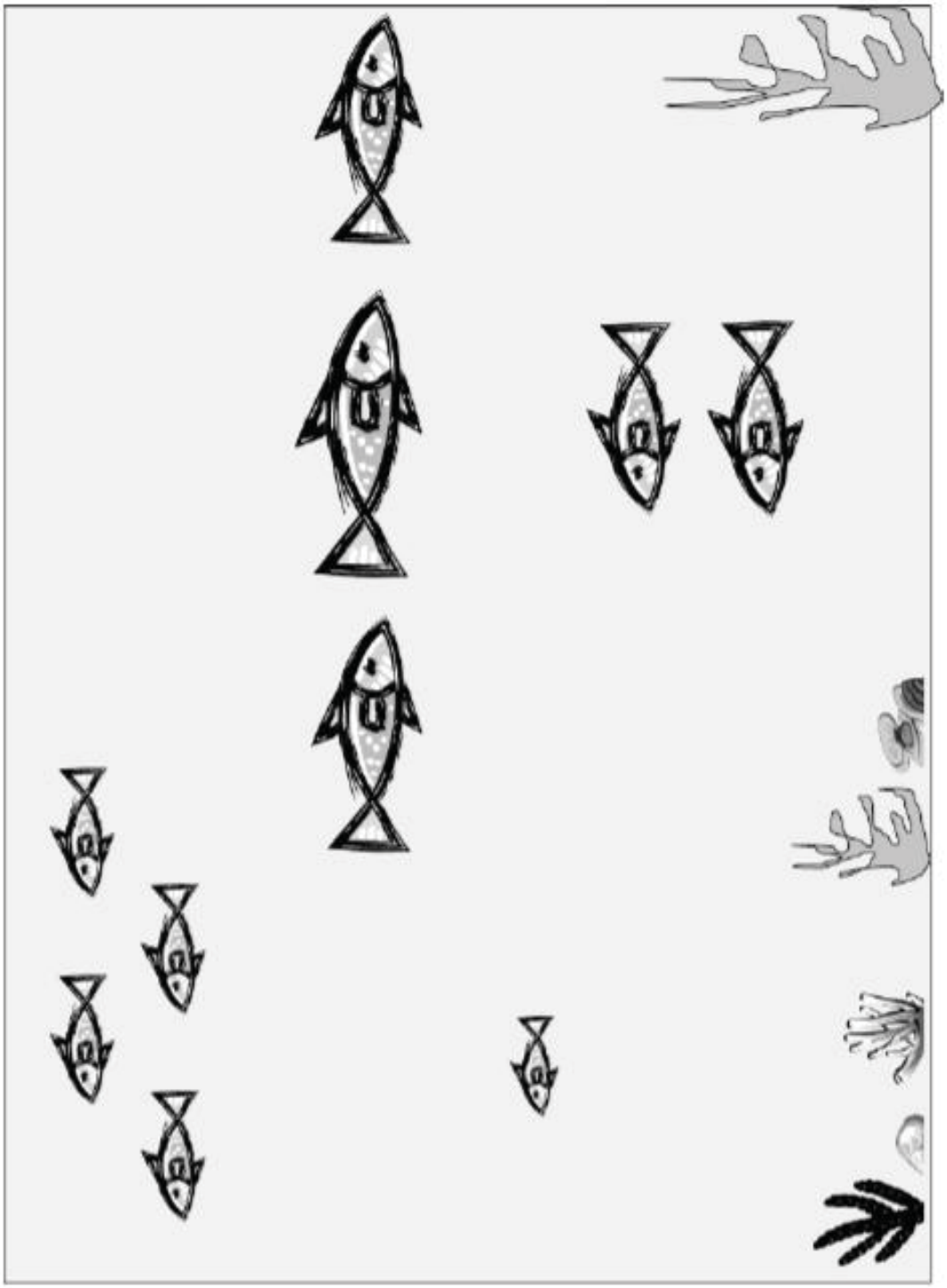

Estos objetos son **más largos que** mi cuerda:	Estos objetos son **más cortos que** mi cuerda:

© 2013 Common Core, Inc. Todos los derechos reservados. commoncore.org.

© 2013 Common Core, Inc. Todos los derechos reservados. commoncore.org.

Más corta que mi hilera de 5:	
Más larga que mi hilera de 5:	

© 2013 Common Core, Inc. Todos los derechos reservados. commoncore.org.

Mi hilera de 5:

Mi _____:

Mi _____:

Mi _____ y mi _____ juntos miden lo mismo que mi hilera de 5.

© 2013 Common Core, Inc. Todos los derechos reservados. commoncore.org.

Dibuja más objetos o tacha objetos para completar 5. Circula el grupo de 5.

○ ○ ○ ○	△ △ △ △ △
▲	■ ■ ■ ■ ■
□ □ □	○ ○ ○ ○ ○ ○ ○
● ● ● ●	▲ ▲ ▲ ▲ ▲ ▲
△ △ △ △	□ □ □ □ □ □
■ ■ ■ ■	● ● ● ● ● ● ● ●
○ ○ ○ ○ ○ ○	△ △ △ △ △ △ △ △
▲ ▲ ▲ ▲ ▲ ▲	■ ■ ■ ■ ■ ■
□ □ □ □ □	○ ○ ○ ○ ○ ○ ○ ○ ○

© 2013 Common Core, Inc. Some rights reserved. commoncore.org
This work is licensed under a Creative Commons Attribution-NonCommercial-ShareAlike 3.0 Unported License.

Nombre _____ Fecha_____

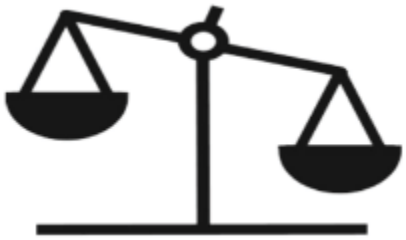

Más liviano	Más pesado

© 2013 Common Core, Inc. Todos los derechos reservados. commoncore.org.

Nombre _____ Fecha_____

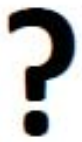

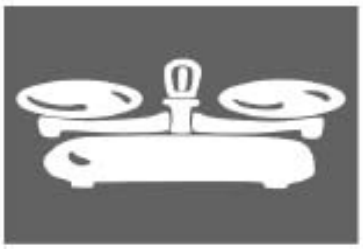

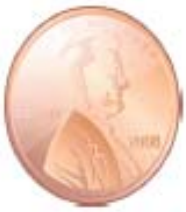

es tan pesado como _____ monedas de un centavo.

es tan pesado como _____ monedas de un centavo.

es tan pesado como _____ monedas de un centavo.

es tan pesado como _____ monedas de un centavo.

© 2013 Common Core, Inc. Todos los derechos reservados. commoncore.org.

Nombre _____ Fecha_____

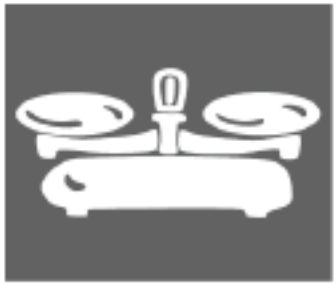

Mi		es tan pesado como un conjunto de		
Mi		es tan pesado como un conjunto de		
Mi		es tan pesado como un conjunto de		
Mi		es tan pesado como un conjunto de		

© 2013 Common Core, Inc. Todos los derechos reservados. commoncore.org.

Descubrí que este contenedor tenía la mayor cantidad de arroz.

Tenía la mayor capacidad.

Descubrí que este contenedor tenía la menor cantidad de arroz.

Tenía la menor capacidad.

© 2013 Common Core, Inc. Todos los derechos reservados. commoncore.org.

Nombre _____ Fecha_____

Mi taza de arroz se parece a:

Ahora se parece a:

Ahora se parece a:

Ahora se parece a:

© 2013 Common Core, Inc. Todos los derechos reservados. commoncore.org.

Nombre _____ Fecha_____

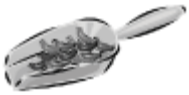

¡Tenemos la cuchara!

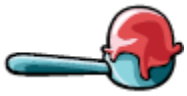

es lo mismo que _____ cucharas.

es lo mismo que _____ cucharas.

_____ cucharas son lo mismo que

es lo mismo que _____ cucharas.

_____ cucharas son lo mismo que

© 2013 Common Core, Inc. Todos los derechos reservados. commoncore.org.

Nombre _____ Fecha_____

Mi cuadrado.

Mi cuadrado cubierto con un círculo.

Mi cuadrado cubierto con cuadrados pequeños.

Mi cuadrado cubierto con frijoles.

© 2013 Common Core, Inc. Todos los derechos reservados. commoncore.org.

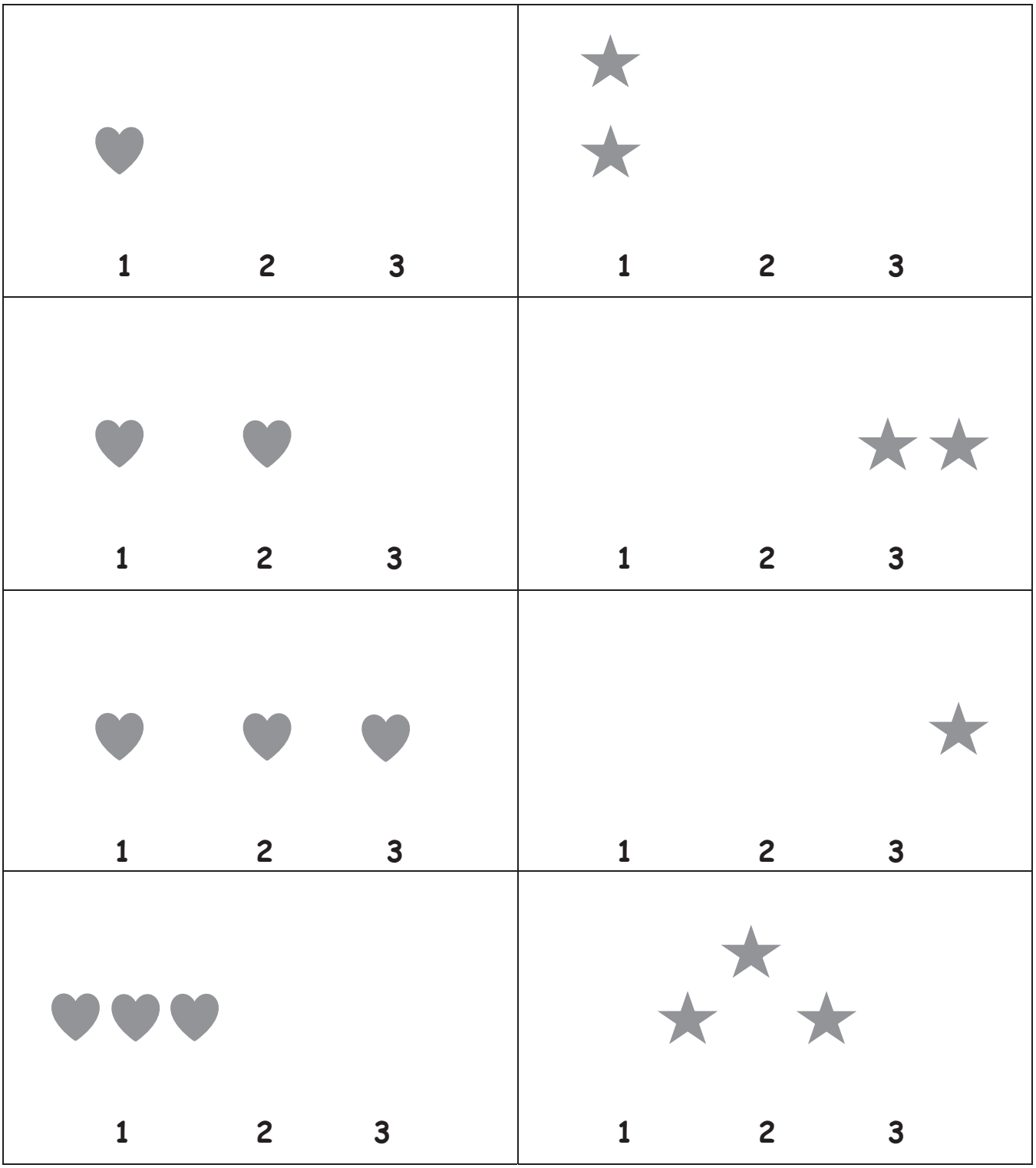

© 2013 Common Core, Inc. Some rights reserved. commoncore.org
This work is licensed under a Creative Commons Attribution-NonCommercial-ShareAlike 3.0 Unported License.

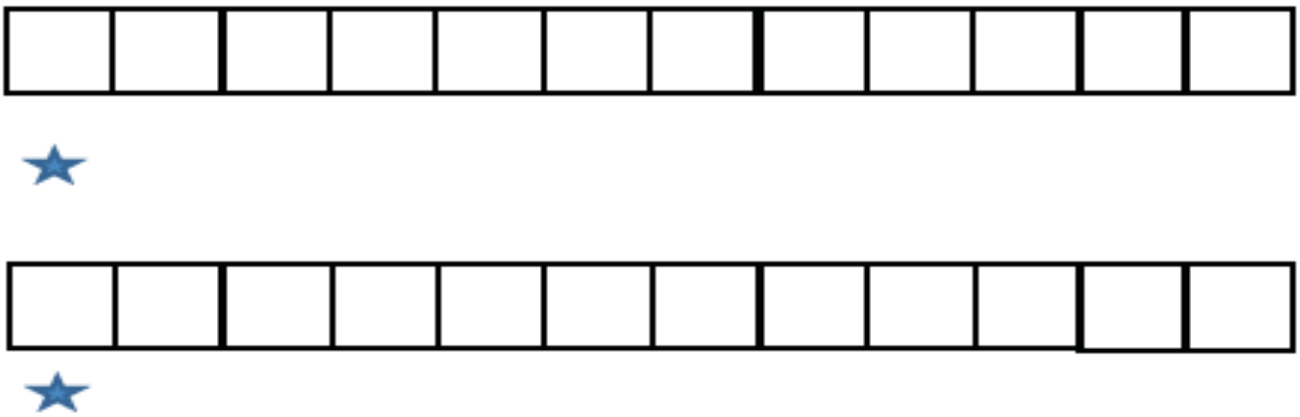

© 2013 Common Core, Inc. Todos los derechos reservados. commoncore.org.

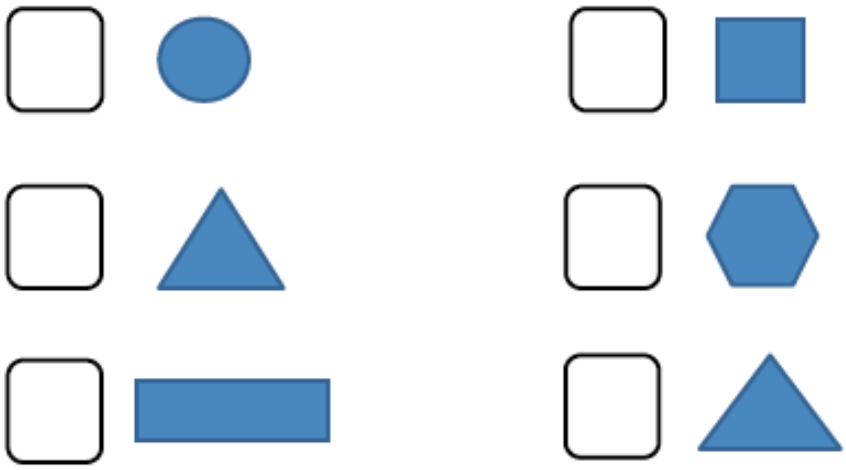

Dibuja una figura para hacer que los enunciados sean verdaderos.

Hay más _____ que 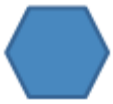 .

Hay menos 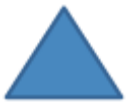 _____ que _____.

Hay menos _____ que 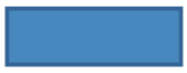 .

© 2013 Common Core, Inc. Todos los derechos reservados. commoncore.org.

Nombre _____ Fecha_____

¡Mi museo de capacidades!

© 2013 Common Core, Inc. Todos los derechos reservados. commoncore.org.

Nombre _____ Fecha_____

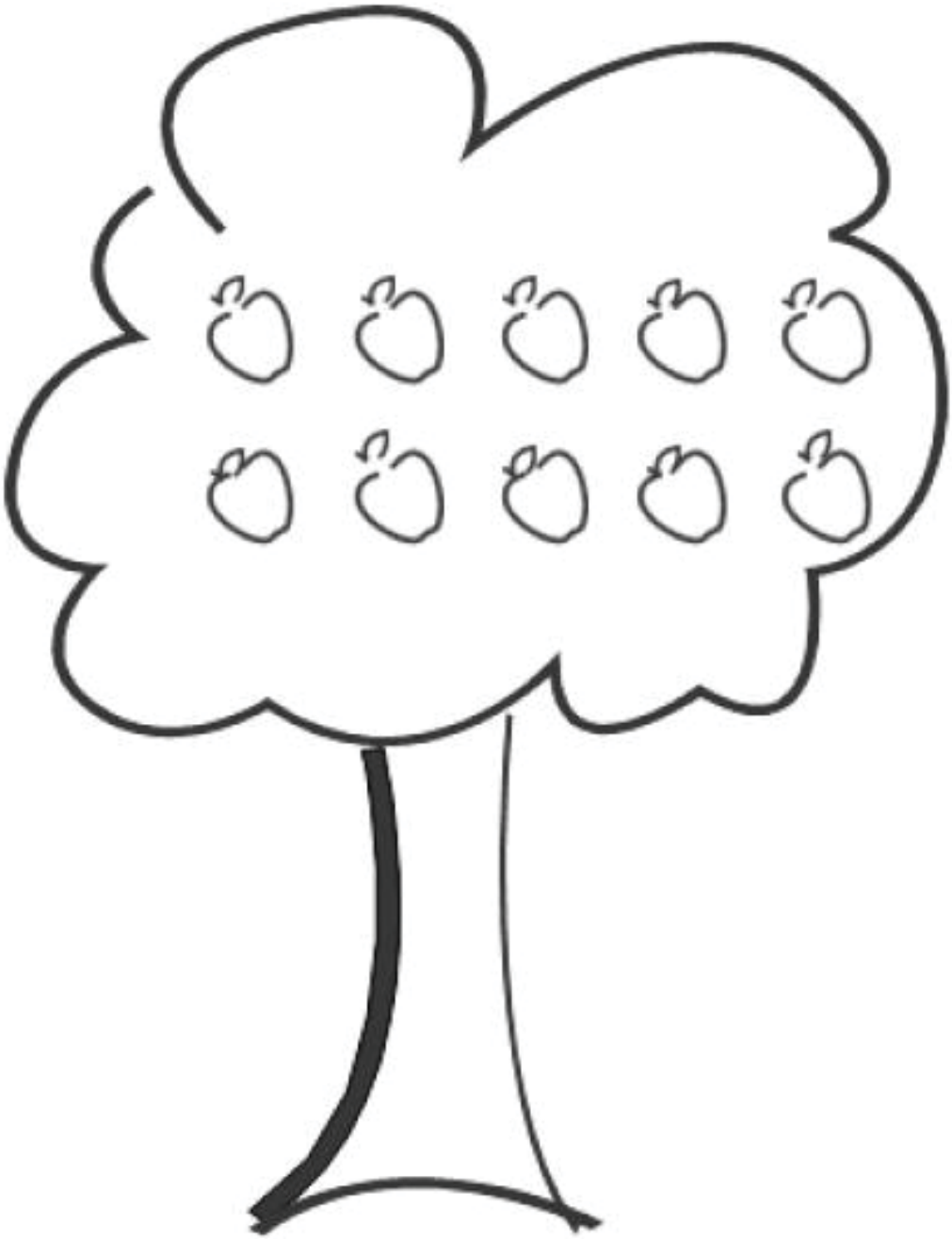

Figuras de plastilina

© 2013 Common Core, Inc. Todos los derechos reservados. commoncore.org.

© 2013 Common Core, Inc. Todos los derechos reservados. commoncore.org.

Nombre _____ Fecha_____

© 2013 Common Core, Inc. Todos los derechos reservados. commoncore.org.

Dibuje más para hacer 5.

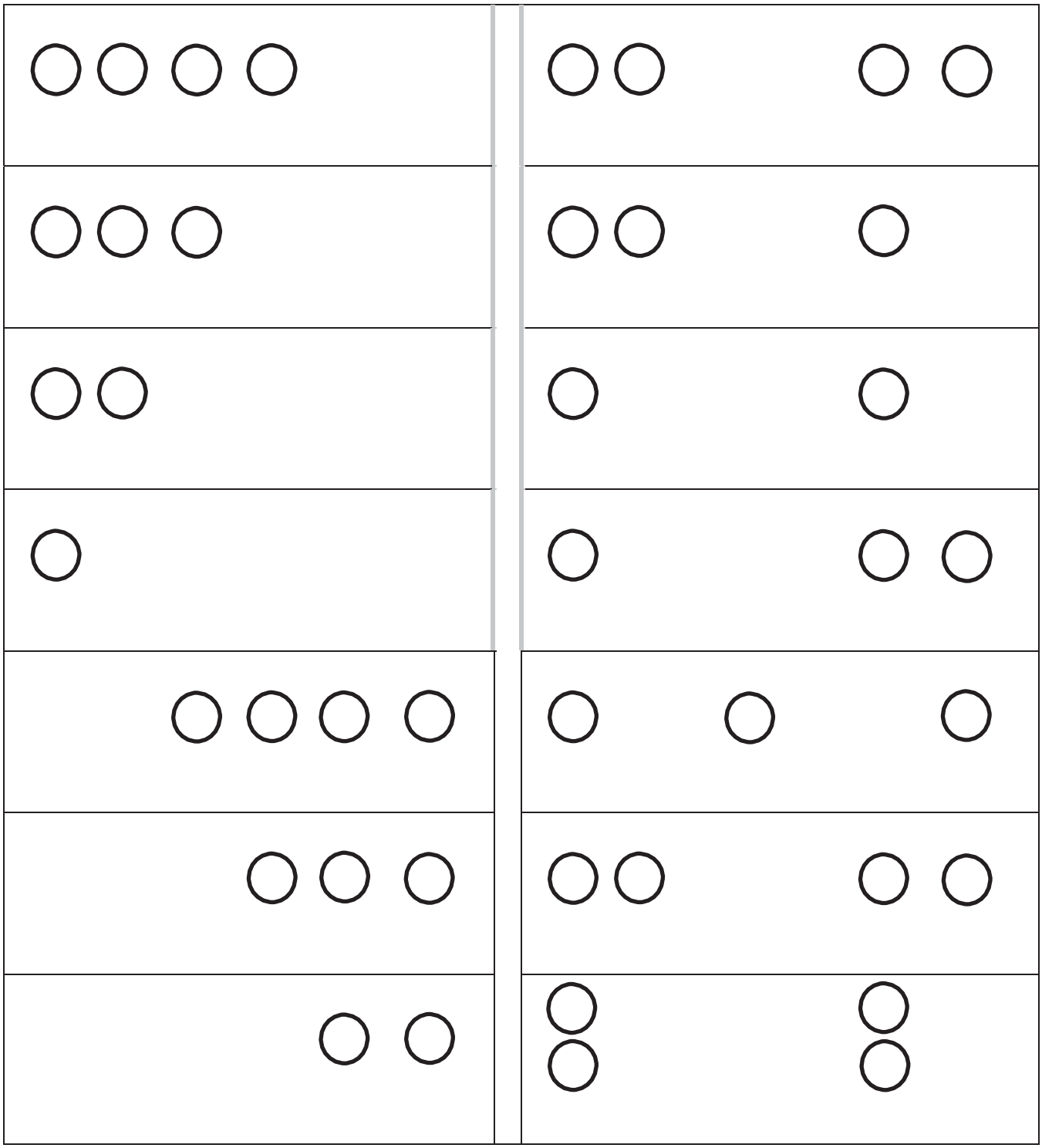

© 2013 Common Core, Inc. Todos los derechos reservados. commoncore.org

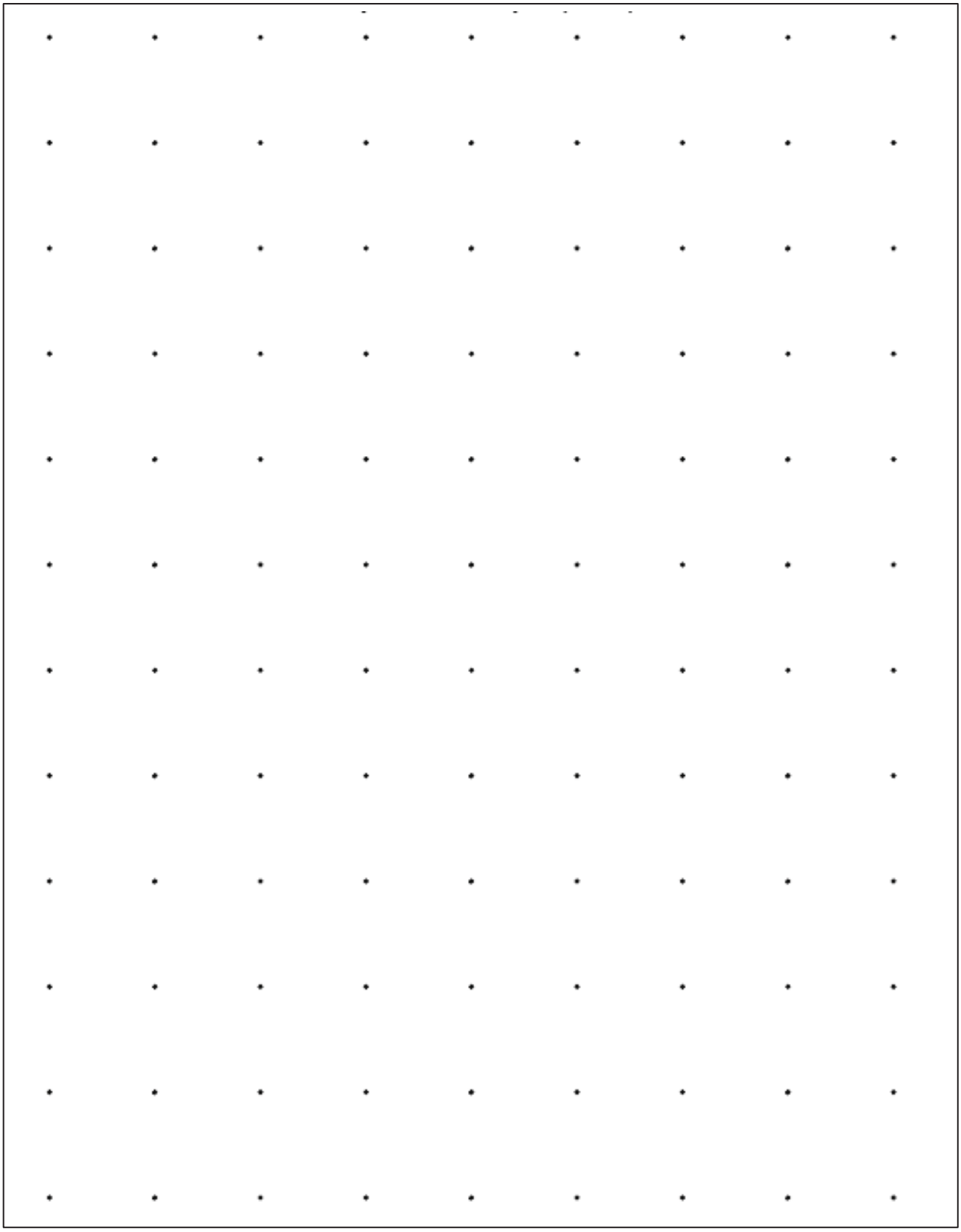

© 2013 Common Core, Inc. Todos los derechos reservados. commoncore.org

Nombre _____ Fecha_____

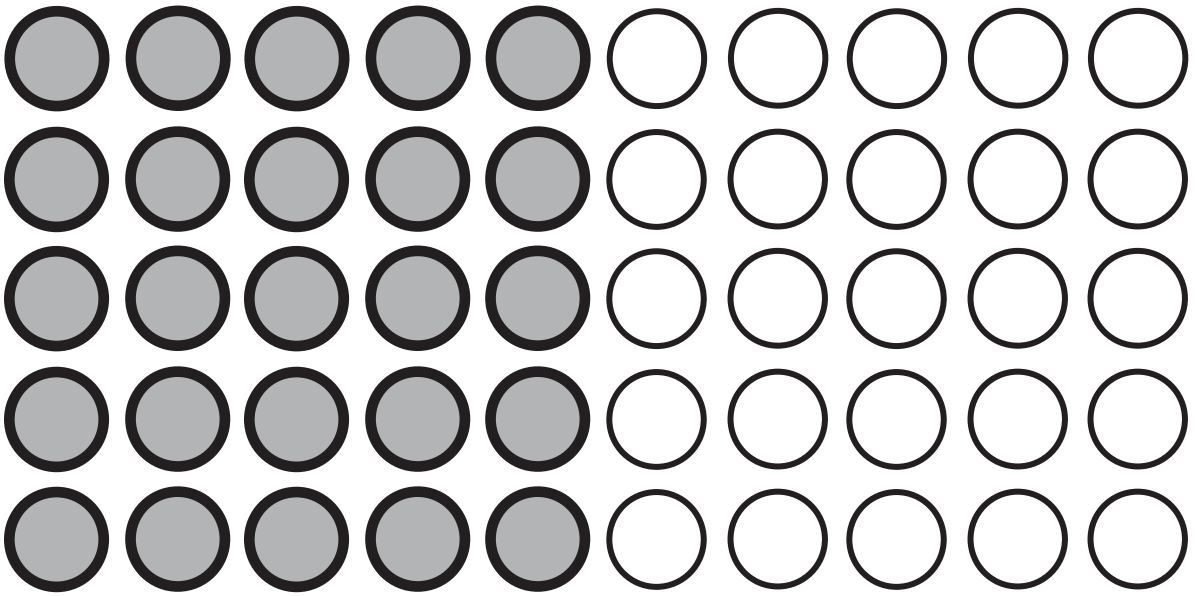

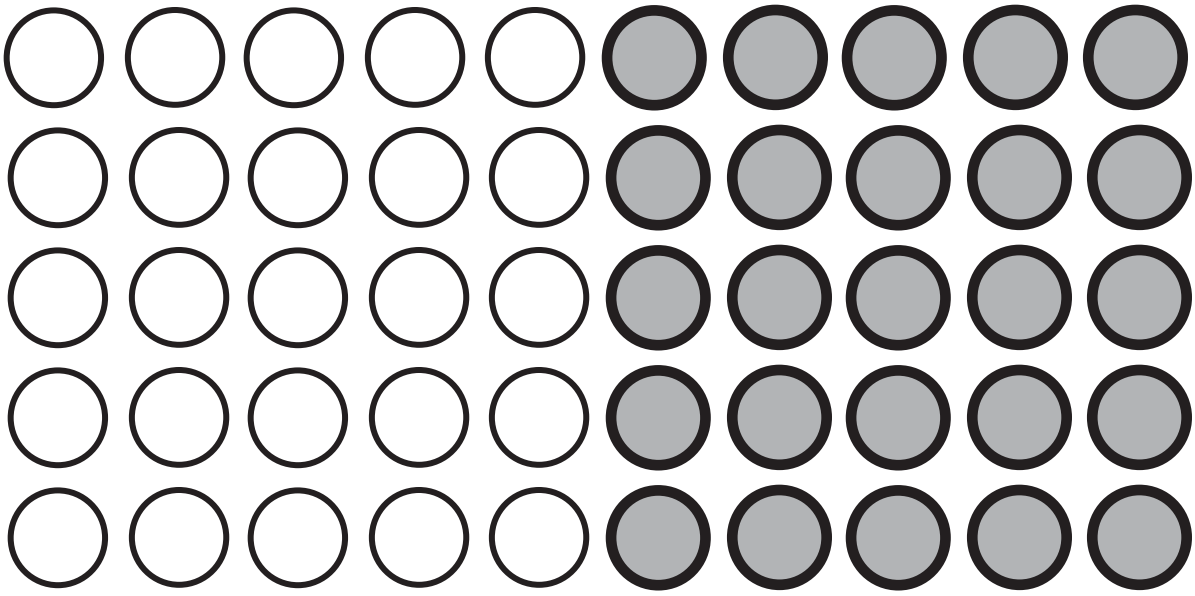

Estos son (____).	Estos no son (_____).

© 2013 Common Core, Inc. Todos los derechos reservados. commoncore.org

© 2013 Common Core, Inc. Some rights reserved. commoncore.org
This work is licensed under a Creative Commons Attribution-NonCommercial-ShareAlike 3.0 Unported License.

Number correct: ☐

Name _____ Date _____

Write the missing number.

1	2 + 1 = ☐	11	☐ = 3 + 2
2	1 + 1 = ☐	12	1 + 3 = ☐
3	1 + 4 = ☐	13	☐ = 2 + 2
4	3 + 1 = ☐	14	☐ = 1 + 2
5	2 + 2 = ☐	15	1 + 4 = ☐
6	2 + 3 = ☐	16	☐ = 2 + 3
7	1 + 2 = ☐	17	☐ = 5 + 1
8	4 + 1 = ☐	18	5 + 2 = ☐
9	3 + 2 = ☐	19	1 + 0 = ☐
10	1 + 3 = ☐	20	5 + 0 = ☐

© 2013 Common Core, Inc. Some rights reserved. commoncore.org
This work is licensed under a Creative Commons Attribution-NonCommercial-ShareAlike 3.0 Unported License.

Number correct: _____

Name _____ Date _____

Write the missing number.

1	2 - 1 = ☐	11	☐ = 4 - 2
2	4 - 1 = ☐	12	5 - 3 = ☐
3	5 - 1 = ☐	13	☐ = 3 - 1
4	3 - 1 = ☐	14	☐ = 5 - 2
5	3 - 2 = ☐	15	4 - 1 = ☐
6	4 - 2 = ☐	16	☐ = 5 - 4
7	5 - 3 = ☐	17	☐ = 5 - 1
8	5 - 2 = ☐	18	6 - 1 = ☐
9	4 - 3 = ☐	19	1 - 0 = ☐
10	5 - 4 = ☐	20	5 - 5 = ☐

© 2013 Common Core, Inc. Some rights reserved. commoncore.org
This work is licensed under a Creative Commons Attribution-NonCommercial-ShareAlike 3.0 Unported License.

Number correct:

Name _____ Date _____

Write the missing number.

1	2 + 1 = ☐	11	3 + 2 = ☐
2	2 - 1 = ☐	12	3 - 2 = ☐
3	3 + 1 = ☐	13	4 + 0 = ☐
4	3 - 1 = ☐	14	4 - 0 = ☐
5	4 + 1 = ☐	15	5 + 0 = ☐
6	4 - 1 = ☐	16	5 - 0 = ☐
7	1 + 1 = ☐	17	5 - 5 = ☐
8	1 - 1 = ☐	18	4 + 1 = ☐
9	2 + 2 = ☐	19	5 - 4 = ☐
10	2 - 2 = ☐	20	5 - 1 = ☐

© 2013 Common Core, Inc. Some rights reserved. commoncore.org
This work is licensed under a Creative Commons Attribution-NonCommercial-ShareAlike 3.0 Unported License.

Number correct: ☐

Name _____ Date _____

Write the missing number.

1	2 + 1 = ☐	11	☐ = 1 + 2
2	4 + 1 = ☐	12	5 + 0 = ☐
3	5 - 1 = ☐	13	☐ = 3 - 1
4	3 + 1 = ☐	14	☐ = 2 + 2
5	3 + 2 = ☐	15	4 - 1 = ☐
6	4 - 2 = ☐	16	☐ = 5 - 4
7	5 - 3 = ☐	17	☐ = 5 - 1
8	5 - 2 = ☐	18	3 + 0 = ☐
9	2 + 3 = ☐	19	1 - 0 = ☐
10	5 - 4 = ☐	20	5 - 5 = ☐

© 2013 Common Core, Inc. Some rights reserved. commoncore.org
This work is licensed under a Creative Commons Attribution-NonCommercial-ShareAlike 3.0 Unported License.

Nombre ---------- Fecha_____

Suma. Colorea los bloques usando el código para el total.

1-ROJO	2-ANARANJADO	3-AMARILLO
4-VERDE	5-AZUL	

0+1	1+1	2+1	3+1	4+1
0+2	1+2	2+2	3+2	
0+3	1+3	2+3		
0+4	1+4			
0+5				

Cl2013 Common Core, Inc Some rights reserved. commoncore.org

Name_____ Date __ __ _ _ _

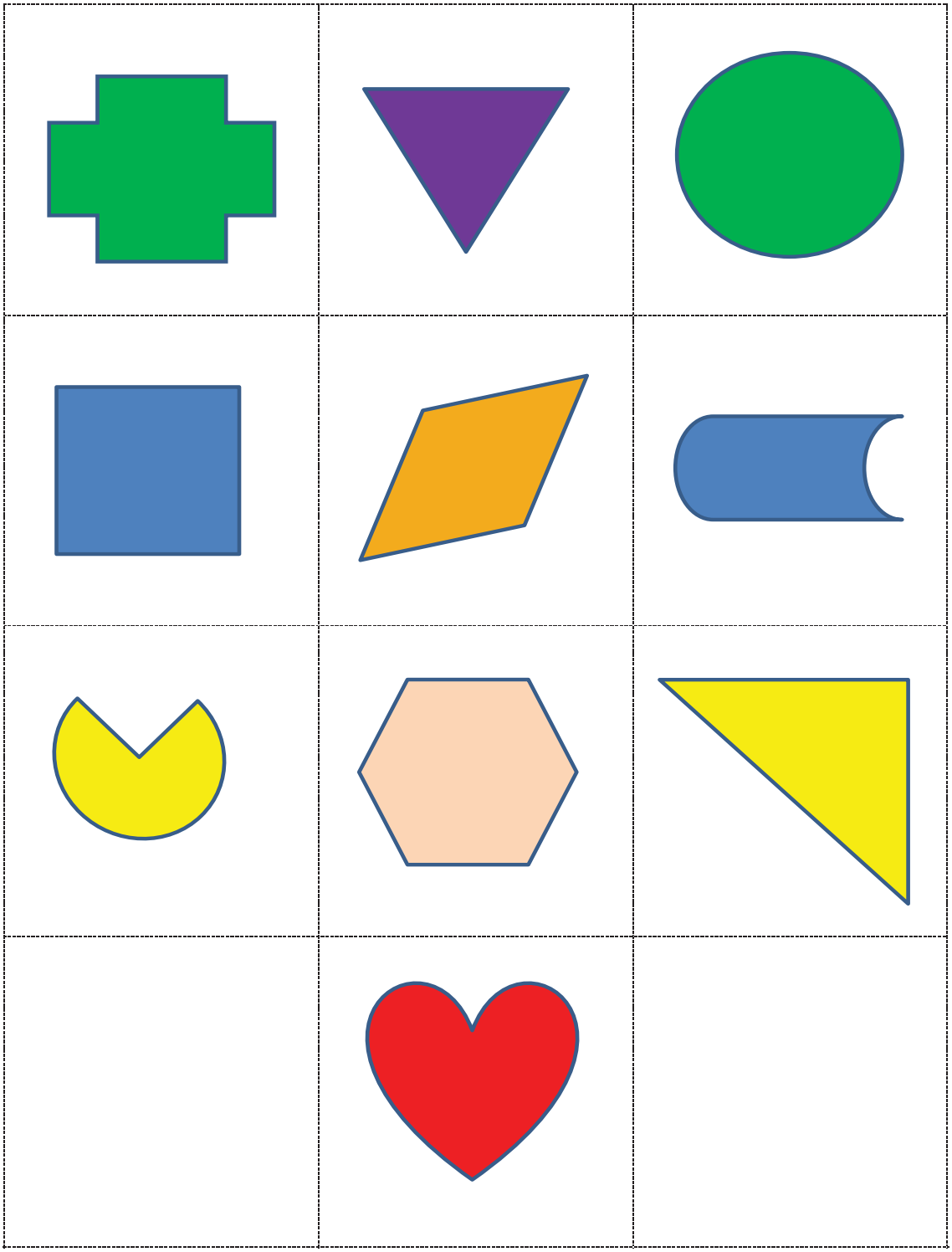

Resta. Colorea los bloques usando el código de la diferencia.

0-MORADO	1-ROJO	2-ANARANJADO	3-AMARILLO
4-VERDE	5-AZUL		

1−0	2−0	3−0	4−0	5−0
1-1	2−1	3-1	4−1	5−1
	2−2	3−2	4−2	5−2
		3−3	4−3	5−3
			4−4	5−4
				5−5

© 2013 Common Core, Inc. Some rights reserved. commoncore.org
This work is licensed under a Creative Commons Attribution-NonCommercial-ShareAlike 3.0 Unported License.

¡Puedo hacer figuras nuevas!

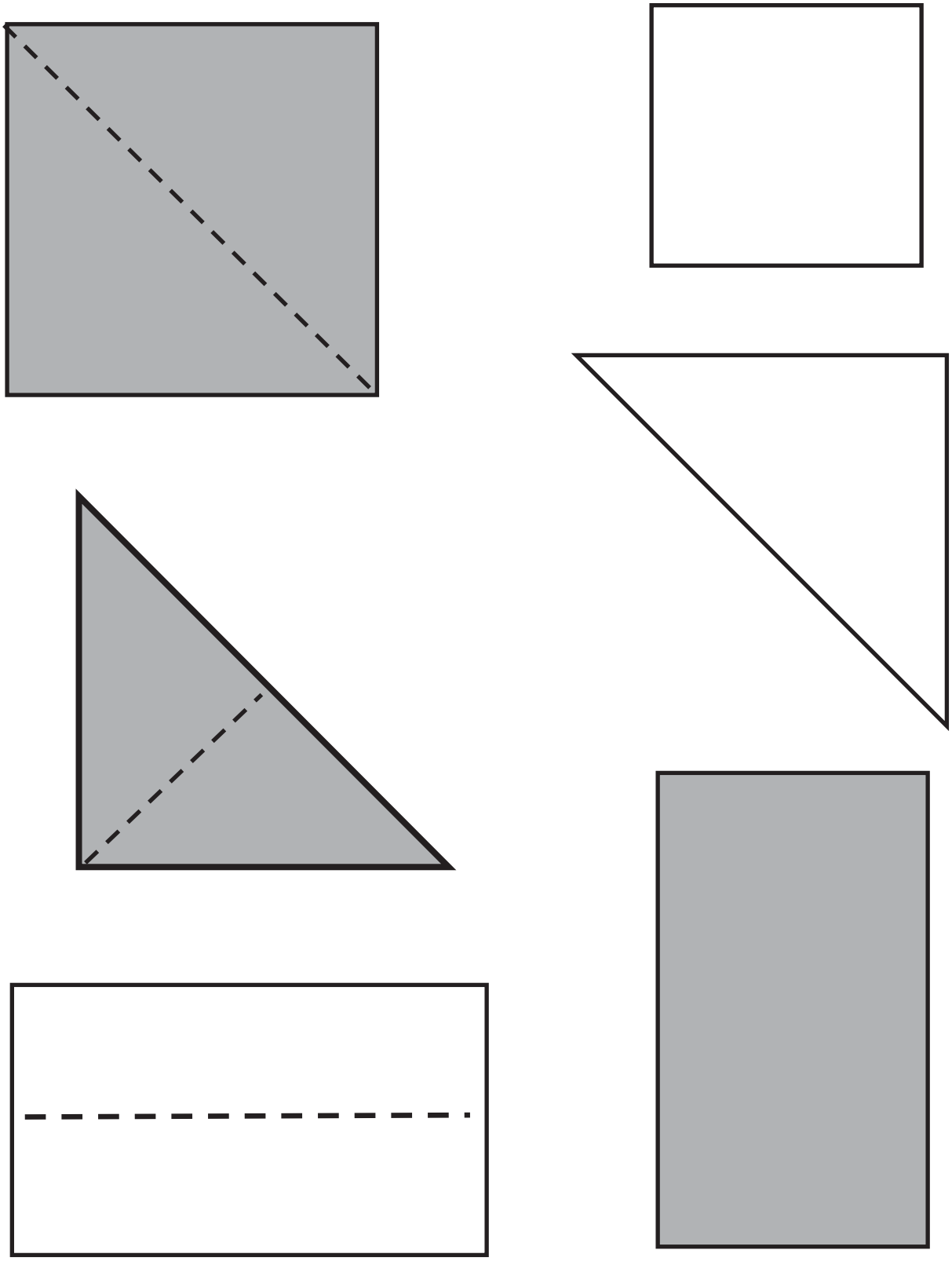

C> 2013 Common Core, Inc. Some rWhts reserved commoncore.org

This work is licensed under a Creative Commons Attribution-NonCommercial-ShareAlike 3.0 Unported License

© 2013 Common Core, Inc. Some rights reserved. commoncore.org
This work is licensed under a Creative Commons Attribution-NonCommercial-ShareAlike 3.0 Unported License.

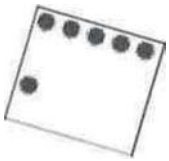

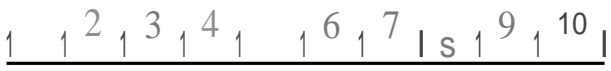

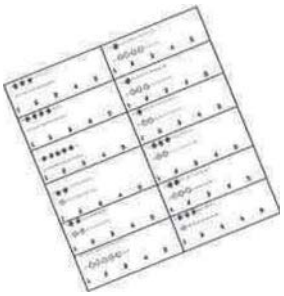

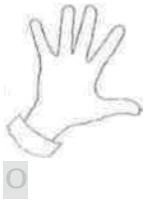

¡Me estoy preparando para primer grado!

Mis herramientas de fluidez para matemáticas

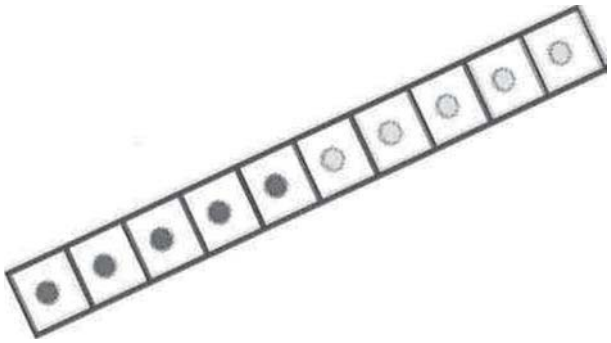

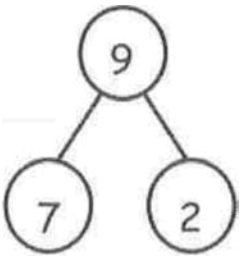

Nombre_____

©2013 Common Core, Inc. Some rights reserved. commoncore.org

This work is licensed under a

Lección 7 Plantilla de fluidez

Nombre _____ Fecha _____

Mi plan para prepararme para primer grado

Este es el dibujo de alguien quien me puede ayudar a practicar

Este es un dibujo donde yo practicaré

¡Este soy yo preparándome para primero!

© 2013 Common Core, Inc. Some rights resented. commoncore.ore

This work is licensed under a Creative Commons Attribution-NonCommercial-ShareAlike 3.0 Unported License.

Nombre _____

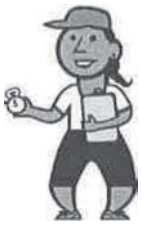

Mi diario de progreso en rapidez

Practica tus oraciones numéricas y tu rapidez en la pizarrita.
Dile a un adulto que te tome el tiempo. Mantén un registro de cuanto haz mejorado durante el verano.

Fecha	Tiempo

¿Estas mejorando el tiempo en que haces tus oraciones numéricas?

© 2013 Common Core, Inc. Some rights reserved commoncore.org

This work is licensed under a Creative Commons Attribution-NonCommercial-ShareAlike 3.0 Unported License

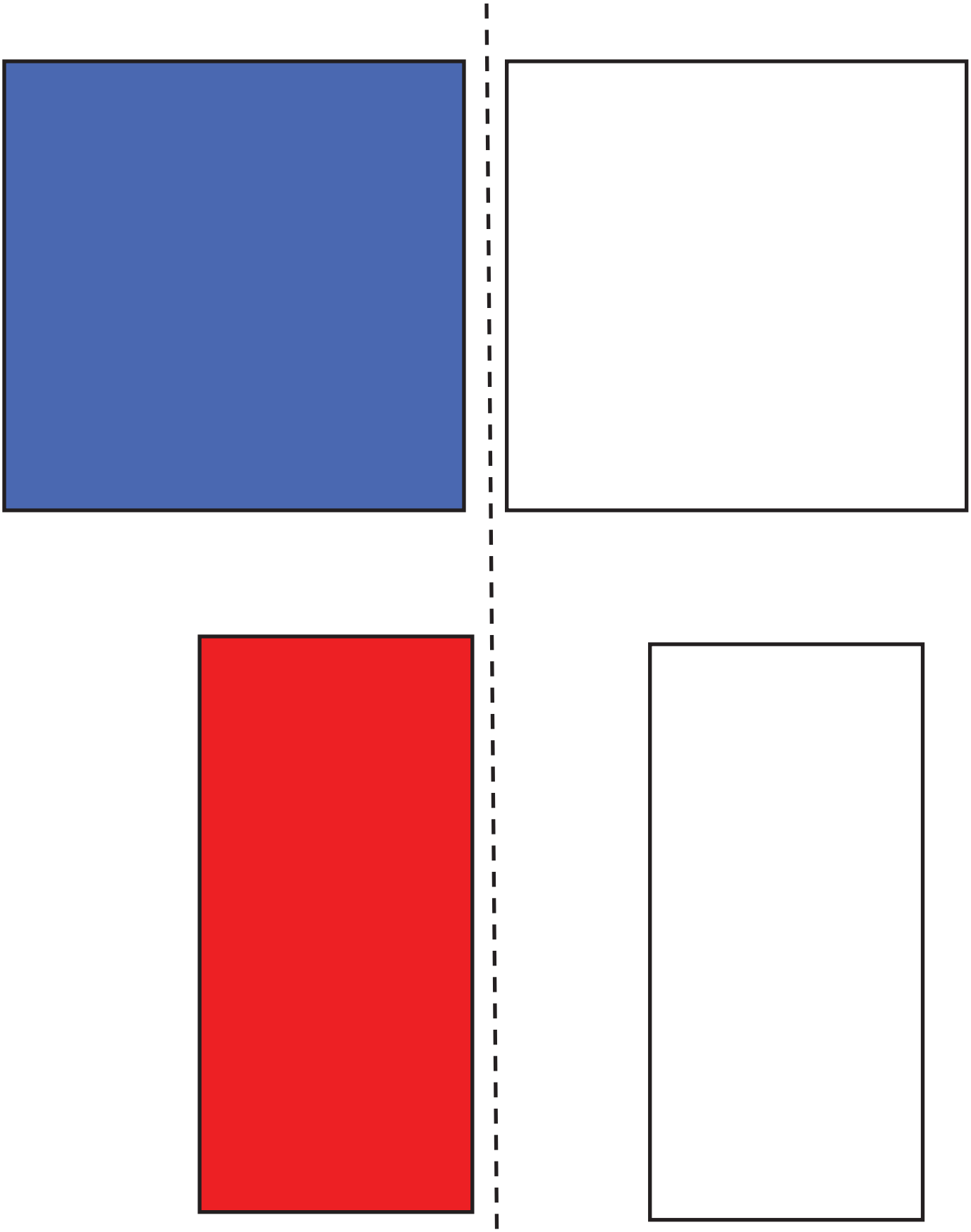

© 2013 Common Core, Inc. Some rights reserved. commoncore.org
This work is licensed under a Creative Commons Attribution-NonCommercial-ShareAlike 3.0 Unported License.

Nombre _____ Fecha _____

A. Crea 10: ¡Muestra como hiciste 10!

Nombre _____ Fecha _____

B. Grupo de 5: Escribe el número, dibuja el número en la manera de grupo de 5, y dibuja el número en cualquier otra configuración.

© 2013 Common Core, Inc. Some rights reserved. commoncore.org
This work is licensed under a Creative Commons Attribution-NonCommercial-ShareAlike 3.0 Unported License.

Nombre _____ Fecha _____

C. Cambio de figuras: Selecciona 5 bloques de patrones y haz una figura. Traza tu figura y luego intercámbiala con un compañero.

Nombre _____ Fecha _____

D. La estación de peso: Selecciona un objeto. Adivina cuantas monedas de 1 centavo son equivalentes al peso del objeto. Luego, mira si adivinaste correctamente. Dibuja el objeto y escribe cuantas monedas de 1 centavo pesa el objeto.

© 2013 Common Core, Inc. Some rights reserved. commoncore.org
This work is licensed under a Creative Commons Attribution-NonCommercial-ShareAlike 3.0 Unported License.

Nombre _____ Fecha _____

E. **Autores impresionantes:** Tira el dado. Usa el número para hacer una oración de suma o resta. Haz un dibujo, vínculo y una oración numérica. Comparte tu cuento con un amigo.

© 2013 Common Core, Inc. Some rights reserved. commoncore.org
This work is licensed under a Creative Commons Attribution-NonCommercial-ShareAlike 3.0 Unported License.